MINISTÈRE
DE L'ÉDUCATION
NATIONALE
ET DE LA JEUNESSE
Liberté
Égalité
Fraternité

EFE GMM 1

SESSION 2023

CAPLP
CONCOURS EXTERNE
ET CAFEP

Section : GÉNIE MÉCANIQUE

Option : MAINTENANCE DES SYSTÈMES MÉCANIQUES AUTOMATISÉS

EPREUVE ECRITE DISCIPLINAIRE

Durée : 5 heures

Calculatrice autorisée selon les modalités de la circulaire du 17 juin 2021 publiée au BOEN du 29 juillet 2021.

L'usage de tout ouvrage de référence, de tout dictionnaire et de tout autre matériel électronique est rigoureusement interdit.

Il est demandé au candidat d'utiliser les documents réponses fournis. Il peut expliciter ses réponses sur la copie. L'ensemble des documents est à placer dans cette copie qui servira de « chemise » pour toute la composition.

Il appartient au candidat de vérifier qu'il a reçu un sujet complet et correspondant à l'épreuve à laquelle il se présente.

Si vous repérez ce qui vous semble être une erreur d'énoncé, vous devez le signaler très lisiblement sur votre copie, en proposer la correction et poursuivre l'épreuve en conséquence. De même, si cela vous conduit à formuler une ou plusieurs hypothèses, vous devez la (ou les) mentionner explicitement.

NB : Conformément au principe d'anonymat, votre copie ne doit comporter aucun signe distinctif, tel que nom, signature, origine, etc. Si le travail qui vous est demandé consiste notamment en la rédaction d'un projet ou d'une note, vous devrez impérativement vous abstenir de la signer ou de l'identifier.
Le fait de rendre une copie blanche est éliminatoire.

Tournez la page S.V.P.

INFORMATION AUX CANDIDATS

Vous trouverez ci-après les codes nécessaires vous permettant de compléter les rubriques figurant en en-tête de votre copie.

Ces codes doivent être reportés sur chacune des copies que vous remettrez.

► Concours externe du CAPLP de l'enseignement public :

Concours	Section/option	Epreuve	Matière
EFE	4550J	101	9311

► Concours externe du CAFEP/CAPLP de l'enseignement privé :

Concours	Section/option	Epreuve	Matière
EFF	4550J	101	9311

IMPRIMERIE NATIONALE – 23 0722 – D'après documents fournis

Dossier de Présentation

Documents de présentation générale : Documents **DP1 à DP4**

- Présentation de l'entreprise et du process (DP1)
- Présentation de la problématique (DP2)
- Présentation de la ligne de fabrication (DP3)
- Découpage de l'étude (DP4)

Présentation

L'entreprise Nutrition & Santé est spécialisée dans des produits alimentaires et solutions nutritionnelles pour le bien-être (figure 1). Elle comporte cinq sites de fabrication en France. Ses clients sont principalement les Grandes et Moyennes Surfaces.

Son site situé à Revel dans le Tarn est certifié IFS (International Featured Standards) BRC Food (British Retail Consortium) et ISO 14001 (Certification environnementale). Il fabrique des biscuits diététiques, des alternatives végétales, des poudres minceur et sport, ainsi que des barres diététiques.

L'étude portera sur une ligne de production de barres diététiques.

Figure 1 – Marques alimentaires

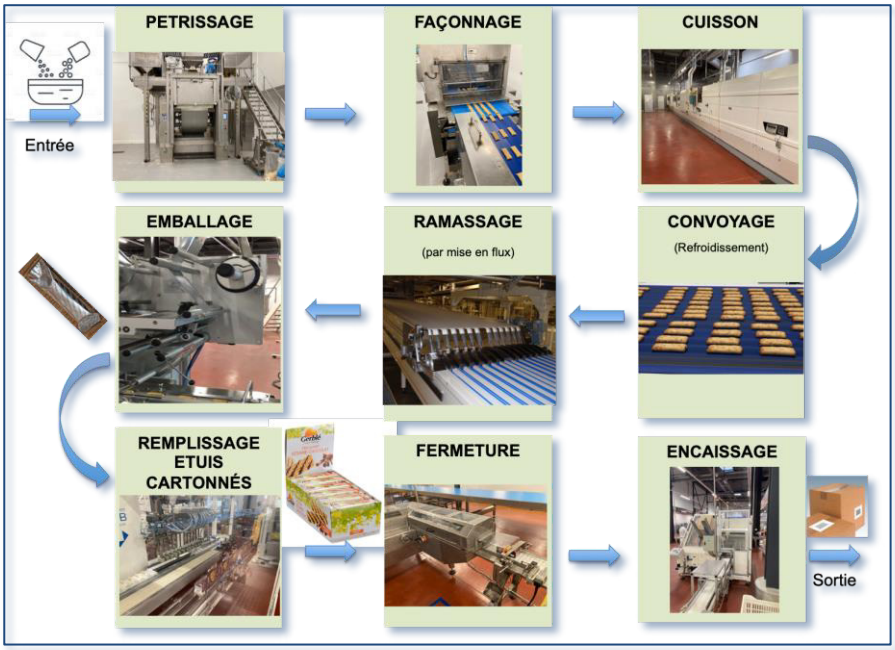

Figure 2 - Ligne de fabrication des barres de céréales

La ligne automatisée de fabrication est déclinée en plusieurs sous processus (figure 2).

L'entreprise souhaite investir dans une nouvelle machine pour remplacer le sous processus ramassage afin d'y intégrer un contrôle qualité automatique par technologie vision 2D, d'accélérer la cadence grâce à un ramassage par robots delta équipés de préhenseurs et enfin de bénéficier d'une maintenance en ligne proposée par le fabriquant du système.

Le temps de fonctionnement théorique de cette ligne est de 24 heures par jour, 5 jours par semaine et 52 semaines par an. La cadence théorique est de 220 biscuits/minutes.

Problématique de l'étude :

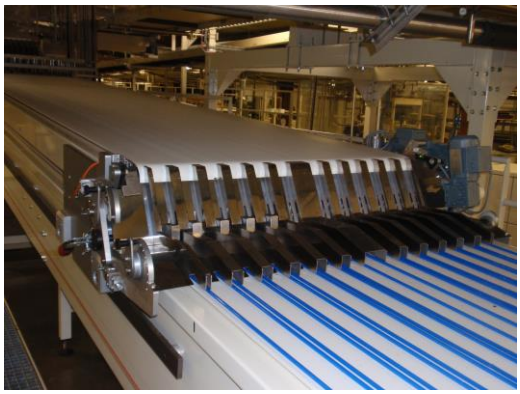

Figure 3 – Ramassage par mise en flux

Nutrition & Santé souhaite modifier son système de ramassage actuel « par mise en flux » (figure 3) par un système de ramassage « robotisé avec préhenseurs » (figure 4).

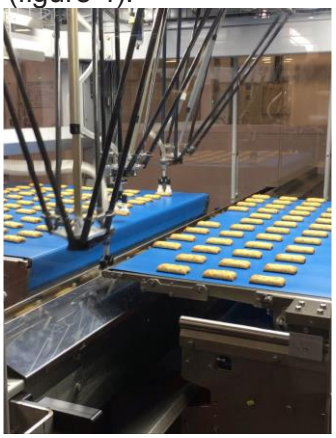

Figure 4 – Ramassage robotisé par préhenseur

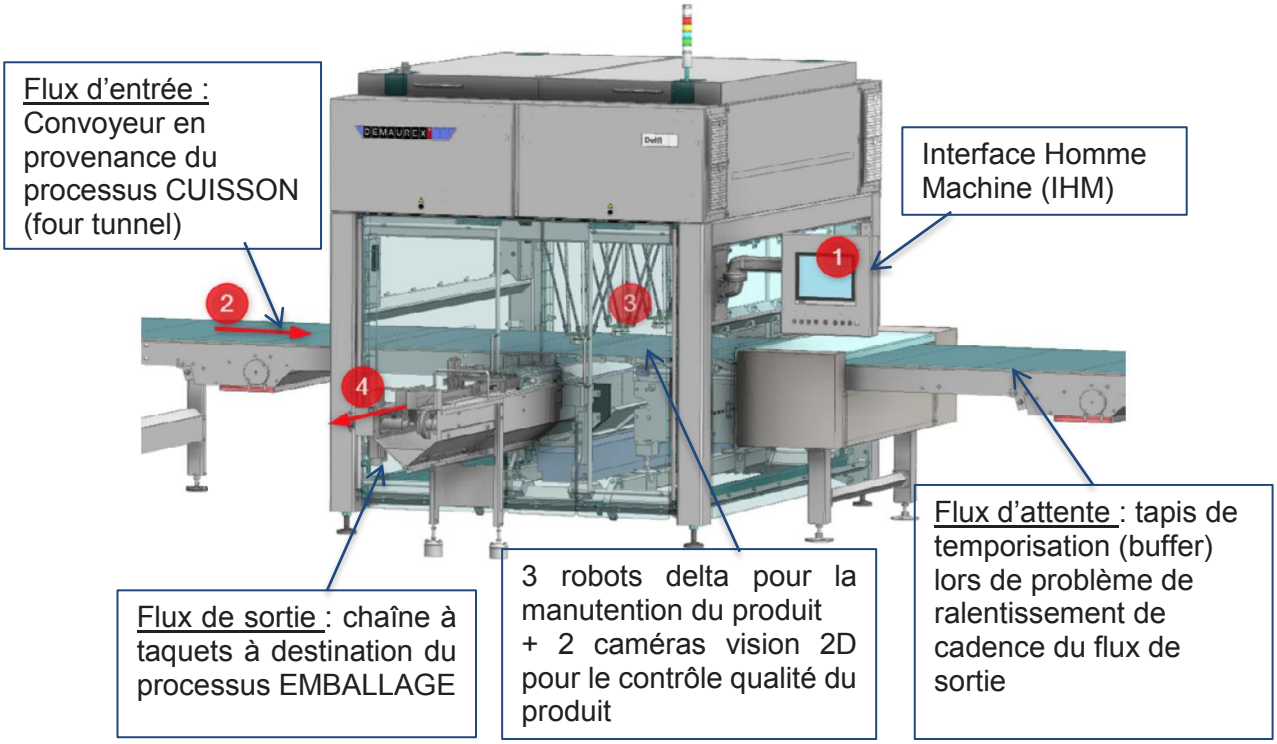

Figure 5 – Robot DELFI

Ce nouveau système de ramassage appelé Robot DELFI (figure 5) est fabriqué par l'entreprise DEMAUREX.

Pour réaliser cette installation, l'entreprise Nutrition & Santé doit modifier son flux amont (flux d'entrée du robot DELFI) et son flux aval (flux de sortie du robot DELFI).

Le flux d'attente (tapis de temporisation) fait partie intégrante du nouveau système.

Le service de maintenance de l'entreprise doit prendre à sa charge la modification du flux amont (le convoyage) et aval (l'emballage).

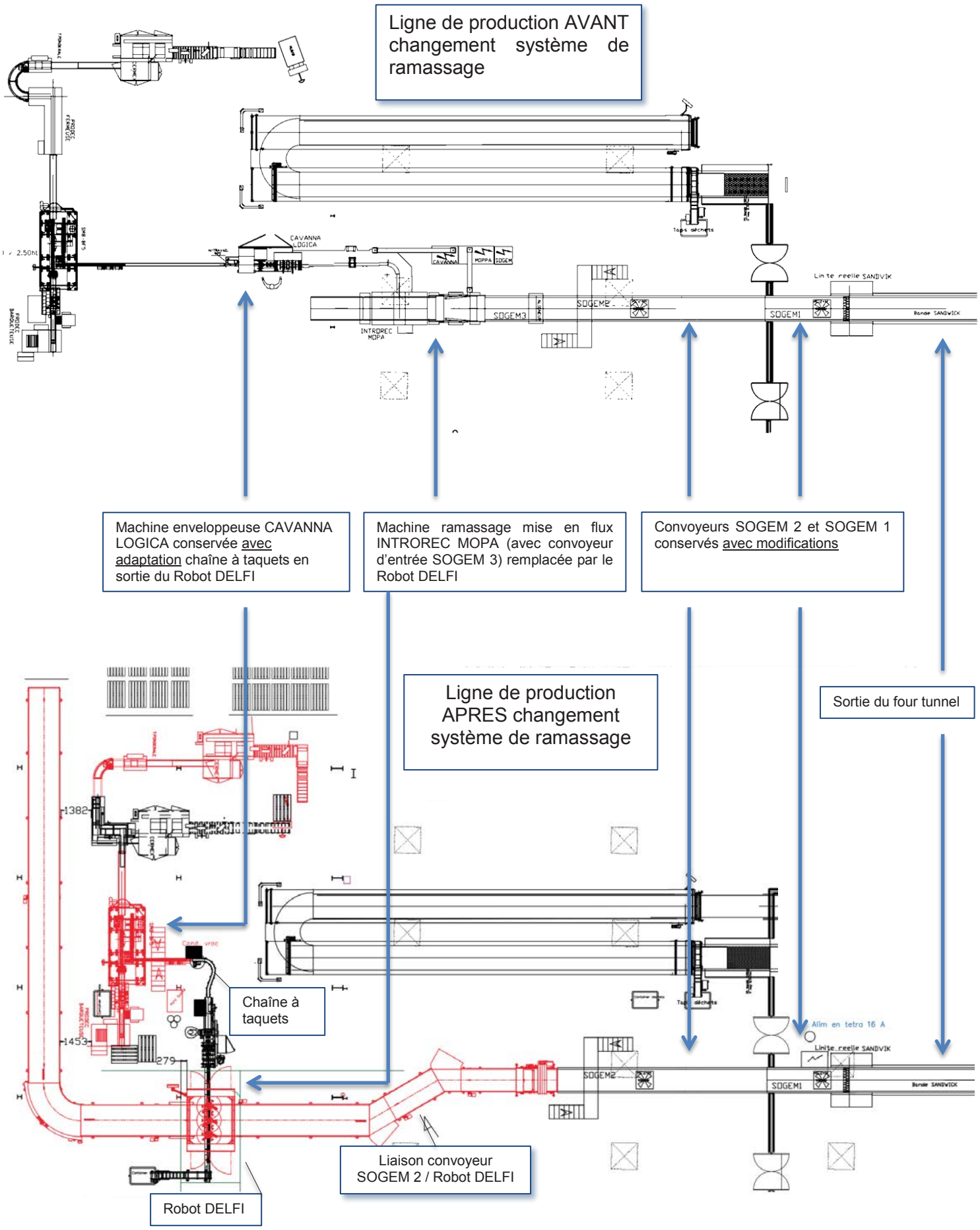
Ligne de production AVANT changement système de ramassage
CAVANNA LOGICA
CAVANNA
MOPPA
SOGEM
INTROREC MOPA
SOGEM3
SOGEM2
SOGEM1
Tapis déchets
Linte reelle SANDVIK
Bande SANDVICK
Machine enveloppeuse CAVANNA LOGICA conservée avec adaptation chaîne à taquets en sortie du Robot DELFI
Machine ramassage mise en flux INTROREC MOPA (avec convoyeur d'entrée SOGEM 3) remplacée par le Robot DELFI
Convoyeurs SOGEM 2 et SOGEM 1 conservés avec modifications
Ligne de production APRES changement système de ramassage
Sortie du four tunnel
1382
1453
279
Chaîne à taquets
Alim en tetra 16 A
Liaison convoyeur SOGEM 2 / Robot DELFI
Robot DELFI

Découpage du sujet

Le sujet se découpe en deux grandes études :

A- Une pré-étude d'aide à la décision et de faisabilité technique : parties 1 à 3.

Partie 1 : la justification économique du remplacement du système de ramassage des biscuits.

Partie 2 : l'adaptation du système convoyeur du sous-processus amont (convoyage).

Partie 3 : l'adaptation du système emballeuse du sous-processus aval (emballage).

B- Une étude d'optimisation du nouveau bien pour améliorer la qualité du produit et le MTTR (Mean Time To Repair) : parties 4.

Partie 4 : l'étude du réglage pneumatique de la préhension des biscuits (pompe à vide des préhenseurs du robot DELFI).

Les 4 parties sont indépendantes les unes des autres et peuvent être traitées séparément.

Dossier Sujet

Documents sujet : Documents **DS1 à DS10**

- 1ère partie : Etude économique remplacement ramassage des biscuits. (DS1)
- 2ème partie : Adaptation du système convoyeur. (DS2 à DS5)
- 3ème partie : Adaptation du système emballeuse. (DS6 à DS8)
- 4ème partie : Paramétrage pneumatique de la préhension des biscuits. (DS9 et DS10)

SUJET 1ère PARTIE

Justification économique du remplacement du système de ramassage des biscuits

DURÉE CONSEILLÉE : 0h45

L'entreprise souhaite améliorer la cadence et le contrôle qualité de sa production de barres de céréales. Le sous-processus visé dans son étude est le ramassage avec son système INTROREC MOPA de ramassage par mise en flux qui représente environ 25% du coût de revient de sa production.

Afin de justifier le remplacement de ce système, l'entreprise souhaite en évaluer le Coût Moyen de Fonctionnement (Cmf).

1.1. Analyse du coût moyen de fonctionnement

Documents à consulter : **DT1**	Répondre sur **DR1**

Un extrait de la GMAO de l'entreprise pour le système de RAMASSAGE nommé MOPA est fourni par l'entreprise.

Q1.1.1 Sur le document réponse **DR1**, reporter le temps théorique de fonctionnement.

Q1.1.2 Sur le document réponse **DR1**, calculer le temps réel de fonctionnement.

Q1.1.3 Sur le document réponse **DR1**, calculer la quantité théorique et réelle produite de barres de céréales pour les années 2018 et 2019.

Q1.1.4 Sur le document réponse **DR1**, calculer et reporter les dépenses de maintenance.

Q1.1.5 Sur le document réponse **DR1**, calculer le Cmf de la MOPA pour les années 2018 et 2019.

Q1.1.6 Sur le document réponse **DR1**, commenter ce Cmf pour le processus Ramassage avec le système MOPA ainsi que la décision de l'entreprise de remplacer cette machine.

SUJET 2ème PARTIE

Adaptation du système convoyeur du sous-processus amont

DURÉE CONSEILLÉE : 2h00

Suite au remplacement du système de ramassage actuel « par mise en flux » par un système de ramassage « robotisé avec préhenseurs », le service de maintenance doit revoir les vitesses de déplacement des bandes de convoyage. En effet, avec ce nouveau système, les convoyeurs doivent travailler à flux continu, c'est-à-dire, avoir une vitesse de déplacement constante pour les trois formats de produits fabriqués.

2.1. Analyse des convoyeurs SOGEM 1 et 2

Documents à consulter : **DT2 à DT5**	Répondre sur **DR2, DR3 et copie**

Dans le cadre de l'adaptation du processus convoyage vers le nouveau système de ramassage (Robot DELFI), l'entreprise a déposé le convoyeur SOGEM 3 et n'a gardé que les convoyeurs SOGEM 1 et SOGEM 2.

Dans l'ancien fonctionnement, les vitesses de la bande de convoyage étaient multipliées par 2 à chaque changement de convoyeur. Soit pour le format N°540 :

Four	SOGEM 1	SOGEM 2
2,20 $m.min^{-1}$	4,40 $m.min^{-1}$	8,80 $m.min^{-1}$

La mise en place du nouveau système de ramassage (Robot DELFI) oblige à avoir une vitesse de déplacement de la bande de convoyage des convoyeurs SOGEM 1 et 2 identique à celle du convoyeur du four.

Q2.1.1 Sur le document réponse **DR2**, compléter la chaîne fonctionnelle, dans l'ordre chronologique, permettant de réaliser la fonction « mettre en translation la bande de convoyage des biscuits ».

Q2.1.2 Sur le document réponse **DR2**, en fonction du sens de déplacement de la bande, indiquer le sens de rotation des différents éléments d'entrainement et de guidage de la bande. Vous utiliserez les symboles suivants : ↺ ou ↻

Q2.1.3 Sur le document réponse **DR2**, identifier la liaison entre les classes d'équivalences du tambour d'entrainement avec le bâti et l'axe du motoréducteur avec le bâti, en complétant le tableau :

- identifier les mouvements possibles entre les deux classes d'équivalences (inscrire "**0**" si le mouvement est impossible entre les deux classes d'équivalences et inscrire "**1**" si le mouvement est possible) ;
- identifier le nom de la liaison mécanique et son axe.

Q2.1.4 Sur le document réponse **DR3**, dans les zones en pointillés du schéma cinématique du convoyeur, compléter :

- les symboles des liaisons manquants ;
- le symbole de la transmission par chaîne.

Le four à une longueur de **25 m**. Sur cette ligne, il est possible de réaliser plusieurs formats de biscuits. Le tableau ci-dessous donne le temps de cuisson pour deux formats :

Format	Temps de cuisson (Longueur four 25 m)
N°510	12,01 min
N°570	10,72 min

Q2.1.5 Pour chaque format, calculer la vitesse de déplacement du tapis du four en $m.min^{-1}$ puis les vitesses angulaires du tambour d'entrainement en $rad.min^{-1}$.

L'entreprise ayant décidé de conserver les convoyeurs SOGEM 1 et 2 il faut adapter la chaine cinématique en conséquence. Pour la suite de l'étude on prend les hypothèses suivantes :

- *l'épaisseur de la bande de convoyage est négligée ;*
- *le glissement entre le tambour d'entrainement et la bande de convoyage est négligé.*

Q2.1.6 À partir des vitesses angulaires du tambour d'entrainement, calculer les vitesses de sortie des motoréducteurs (en $rad.min^{-1}$ puis en $tour.min^{-1}$) des convoyeurs SOGEM 1 et 2 pour chacun des formats de biscuit.

Q2.1.7 D'après le document technique **DT4**, pour la vitesse la plus lente des convoyeurs SOGEM 1 et SOGEM 2, calculer la fréquence à laquelle on doit régler chaque variateur afin de respecter les vitesses calculées. Les machines sont asynchrones avec une variation de vitesse proportionnelle à la fréquence.

Q2.1.8 Pour éviter toute dégradation ou chauffe du motoréducteur, le constructeur préconise d'éviter de travailler en dessous de 50% de sa vitesse nominale soit en dessous de 25 Hz. Conclure quant à la possibilité de réutiliser ces deux motoréducteurs des convoyeurs SOGEM 1 et 2.

Q2.1.9 Pour le convoyeur SOGEM 2, proposer une solution technique pour respecter la préconisation du constructeur.

Q2.1.10 Calculer les nouvelles plages de fréquence du motoréducteur avec la solution proposée.

2.2. Étude de la modification électrique de l'ancienne ligne de convoyage

Documents à consulter : **DT6 à DT9**	Répondre sur **copie**

La société Nutrition & Santé a demandé une rénovation électrique de la ligne de convoyage pour passer d'une distribution triphasée 3×230 V à une distribution 3×400 V.

Q2.2.1 Indiquer et justifier le couplage des moteurs LS 71 avant la rénovation électrique.

Q2.2.2 Conclure quant à la nécessité de modifier le couplage pour le moteur LS 71 du SOGEM 1 et justifier.

Suite à une défaillance du moteur SOGEM 2, la société Nutrition & Santé a procédé au remplacement du moteur. Le fournisseur de matériel électrique de l'entreprise propose la gamme SEW EURODRIVE pour remplacer le LS 71 du SOGEM 2.

Sur la base d'un moteur à puissance utile équivalente au LS 71, le fournisseur propose deux moteurs :

- un moteur standard IE1 DR2S80MK6 ;
- un moteur à économie d'énergie IE3 DRN90SR6.

L'entreprise a procédé à une étude économique et environnementale pour le choix entre ces deux moteurs.

Documents à consulter : **DT10**	Répondre sur **DR4 et copie**

Q2.2.3 Calculer l'économie en consommation énergétique en kWh sur un an.

Q2.2.4 Calculer l'économie en coût énergétique en euros sur un an.

Q2.2.5 Calculer la réduction des émissions de CO_2 en kg sur un an.

Q2.2.6 Calculer l'amortissement en années-mois-jours de la différence de coût entre les deux moteurs.

Q2.2.7 Sur le document réponse **DR4**, représenter graphiquement la plus-value du moteur DRN90SR6 ainsi que son économie en coût énergétique sur 5 ans. Indiquer le seuil d'amortissement.

Q2.2.8 Justifier le choix du moteur à efficacité énergétique.

2.3. Implantation du nouveau moteur SEW EURODRIVE DRN90SR6

Documents à consulter : **DT7, DT8, DT11, DT12**	Répondre sur **DR5 et copie**

Suite au changement de la motorisation du SOGEM 2, il faut dimensionner l'ensemble de la distribution électrique de ce nouveau moteur.

Q2.3.1 Calculer le courant de ligne à pleine charge de ce nouveau moteur.

L'entreprise a fait le choix de deux variateurs de vitesse identiques pour le LS 71 du convoyeur SOGEM 1 et le DRN90SR6 du convoyeur SOGEM 2.

Le fournisseur de produits électriques de l'entreprise propose une gamme SIEMENS G120C.

Q2.3.2 D'après le document technique **DT11**, donner et justifier la référence du variateur compatible pour une option sans filtre et avec une sortie de type PROFINET-PN.

Le choix du câblage se fera pour une entrée analogique alimentée par la tension interne de **10 V** avec un raccordement d'un contact à commutation P pour le déclenchement moteur.

Q2.3.3 Sur le document réponse **DR5**, compléter le câblage du variateur de vitesse 1 du moteur SOGEM 1.

Q2.3.4 D'après le document technique **DT12**, sur le document réponse **DR5**, compléter le paramétrage du variateur de vitesse 1.

Pour ne pas arrêter de façon intempestive sa production, l'entreprise fait le choix d'inhiber la protection de surcharge intégrée au variateur et implante un disjoncteur magnétothermique ainsi qu'un contacteur en amont du variateur. Afin de simplifier son installation, l'entreprise prend des disjoncteurs et des contacteurs identiques pour les deux moteurs LS 71 et DRN90SR6.

Pour choisir les variateurs on prendra le courant nominal le plus élevé entre ces deux moteurs.

Documents à consulter : **DT6 à DT8, DT13, DT14**	Répondre sur **copie**

Q2.3.5 Donner, en justifiant, la référence du disjoncteur moteur.

L'entreprise a fait le choix d'une gamme avec bornes à ressort et sans bloc de contacts auxiliaires transversal.

Q2.3.6 Donner, en justifiant, la référence du contacteur.

SUJET 3ème PARTIE

Adaptation du système emballeuse du sous-processus aval

DURÉE CONSEILLÉE : 1h00

Dans le cadre de l'installation du nouveau robot DELFI, il a été nécessaire d'adapter l'emballeuse aux cadences du robot. Il a donc fallu synchroniser le déplacement de la chaîne à taquets de l'emballeuse avec les différentes cadences du robot DELFI. La cadence avant l'installation du robot était de 200 biscuits par minute, mais l'entreprise souhaite augmenter la cadence à 250 voire 300 biscuits par minute.

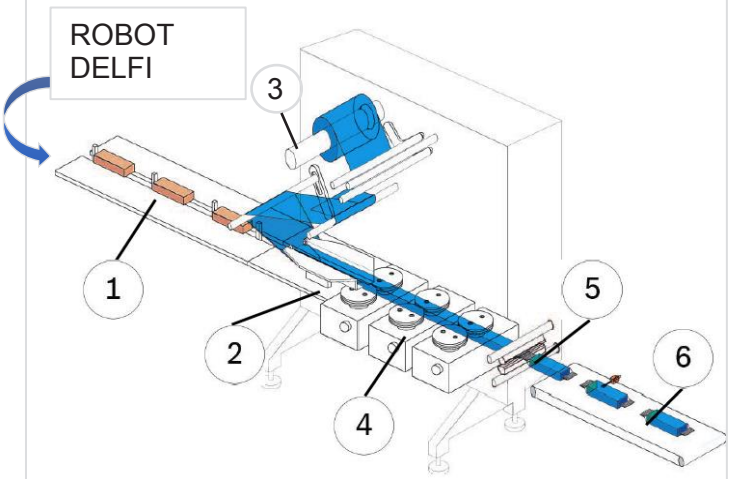

Figure 1 - Enveloppeuse Bosch

L'étude va porter sur l'adaptation du flux de sortie du robot DELFI vers le système d'emballage de la barre céréalière. Il s'agit d'une enveloppeuse PACK-201 de la marque BOSCH, fig.1.

1- chaine à taquets d'entrée
2- conformateur
3- tour à pellicule
4- table de scellage
5- unité de mâchoires
6- tapis de sortie

L'entreprise DEMAUREX qui a installé le robot DELFI a proposé à l'entreprise Nutrition & Santé un asservissement depuis l'enveloppeuse et une régulation depuis le robot DELFI :

- l'asservissement de l'IHM de l'enveloppeuse permet de saisir la consigne de cadence en coups/minute (biscuits par minutes) ;
- la régulation de l'automate du robot DELFI régule la cadence afin de s'adapter à son processus. Lorsque les robots delta peuvent remplir plus de compartiments, il est demandé à l'enveloppeuse d'accélérer la chaîne. Lorsque les robots n'ont pas assez de produits pour remplir tous les compartiments, il est demandé à l'enveloppeuse de ralentir la chaîne. C'est une carte 0-10 V qui permet de faire cette régulation.

Les variables vitesse et position sont obtenues par :

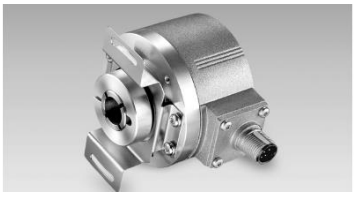

Figure 2 - Codeur incrémental BAUMER

- un codeur incrémental de marque BAUMER situé sur le motoréducteur de l'enveloppeuse pour la variation de vitesse, Fig. 2 ;

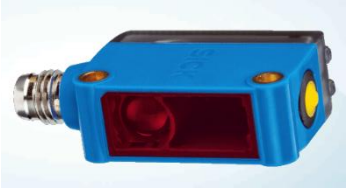

Figure 3 - Capteur laser de position SICK

- un capteur de position laser de marque SICK situé en entrée de la chaine à taquets côté robot DELFI pour la variation de position, Fig.3.

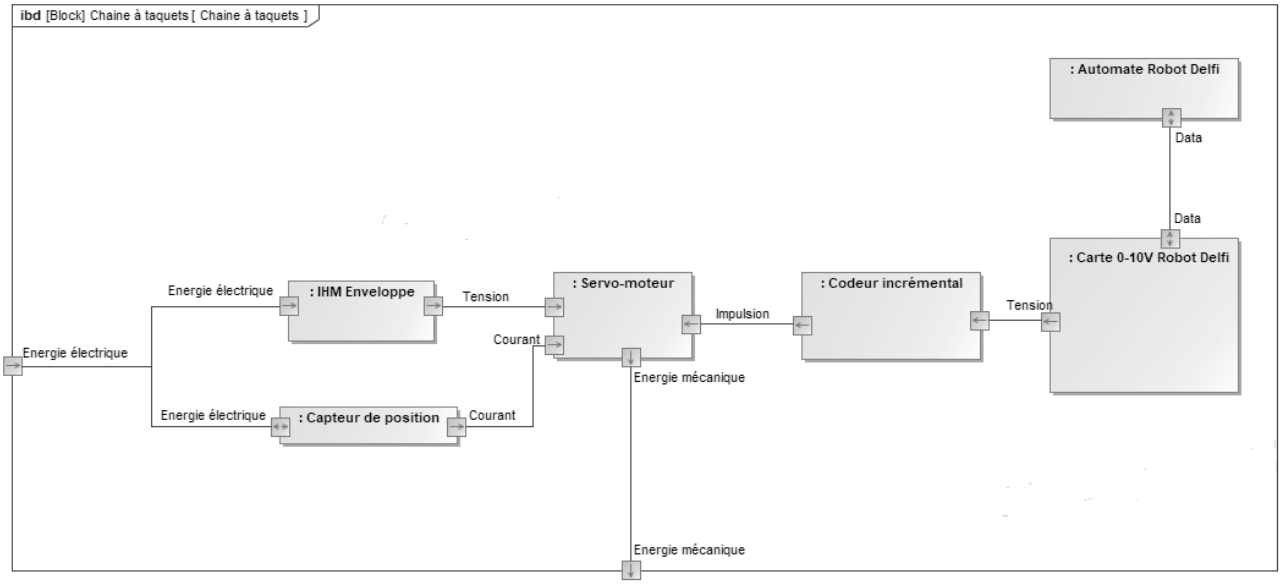

Figure 4 -Boucle d'asservissement

La boucle de cet asservissement-régulation peut se modéliser de la façon suivante (Fig.4) :

3.1. Étude de l'asservissement

Documents à consulter : **DT15 à DT21**	Répondre sur **DR6 et copie**

Le service de production demande de pouvoir tester les cadences de **250 et 300 biscuits par minute**.

Le service de maintenance doit donc s'assurer que la vitesse maximale donnée pour la chaine d'alimentation de l'enveloppeuse est compatible avec cette cadence.

Q3.1.1 À partir des cadences à étudier et des caractéristiques de la chaine à taquets du dossier technique **DT15**, calculer la vitesse linéaire correspondante en m/s de la chaine à taquets. Conclure sur la possibilité de passer aux cadences souhaitées par le service de production.

Le calcul sera simplifié en négligeant l'épaisseur des taquets.

Q3.1.2 Calculer la cadence maximale que peut supporter la chaine à taquets.

Pour la suite du sujet, on prendra la vitesse linéaire maximale de **0,75 m.s^{-1}**.

Q3.1.3 D'après le document technique **DT15**, déterminer le diamètre du pignon menant de la chaine à taquets (les diamètres pignons menant et mené étant identiques).

Q3.1.4 D'après le document technique **DT15**, déterminer la vitesse en tour.min^{-1} de l'arbre en sortie moteur.

Q3.1.5 D'après le document technique **DT16**, donner la référence du servomoteur de la chaine à taquets.

Q3.1.6 D'après le document technique **DT17**, en fonction du rapport de réduction du réducteur, en déduire la référence de ce dernier. (Options : 1 palier - sans clavette - la plus petite taille si choix)

Q3.1.7 Conclure sur le dimensionnement de la motorisation de la chaine à taquets.

Q3.1.8 Indiquer si un autre réducteur peut convenir. Si oui proposer et justifier une nouvelle référence.

La société Demaurex a implanté un codeur incrémental sur l'axe de sortie du réducteur de l'emballeuse, afin de synchroniser la vitesse de l'emballeuse avec le robot DELFI et de connaître le sens de rotation du moteur de la chaine à taquets ; il est demandé ici de valider ce choix.

Pour la suite du sujet on prendra la vitesse de rotation en sortie du réducteur à **120 tr.min^{-1}**.

Q3.1.9 Donner la différence entre un codeur absolu et un codeur incrémental.

Q3.1.10 Déterminer le sens de rotation horaire du codeur sur le document réponse **DR6**.

Q3.1.11 D'après les documents techniques **DT20 et DT21** relatifs à la nomenclature du codeur, donner son nombre d'impulsions/tour.

Q3.1.12 Calculer la fréquence de fonctionnement (en Hz = points.seconde^{-1}) pour une vitesse linéaire maximale de **45 m.min^{-1}**.

Rappel : $f = \frac{1}{60} \times N \times R$

- *f = fréquence en Hertz ;*
- *N = vitesse de rotation en tour.min^{-1} ;*
- *R = résolution souhaitée en points.tour^{-1}.*

Q3.1.13 Préciser si le codeur choisi par l'entreprise peut supporter une telle fréquence.

Q3.1.14 Indiquer quelle serait la résolution (points/tour) du codeur pour une précision de **10 mm.s^{-1}** sur la chaine à taquets.

Q3.1.15 Conclure sur les caractéristiques (résolution) du codeur incrémental choisi par l'entreprise.

3.2. Étude de la régulation

Documents à consulter : **DT22**	Répondre sur **DR6 et copie**

Afin de réguler cette vitesse de la chaine à taquets en fonction de la cadence réelle du robot DELFI, l'entreprise prévoit d'utiliser un module UPAC (Universal Pulse to Analog Converter) avec une tension d'entrée et une tension de sortie 0-10 V. Ce module est intégré au robot DELFI.

L'entreprise a programmé sa cadence pour une variation de -10% à +10% de la consigne vitesse indiquée sur l'IHM du système enveloppeuse. Ce qui donne les valeurs suivantes en biscuits.min^{-1} :

Tension de sortie	0 V (-10%)	5 V (cadence standard)	10 V (+10%)
Format 510	198	220	242

Q3.2.1 Donner la tension de sortie pour une cadence de **230 biscuits.min^{-1}**.

La précision de la carte est de 0,1 V.

Q3.2.2 Donner la cadence correspondant à la tension de sortie 3 V.

Q3.2.3 Sur le document réponse **DR6**, indiquer les réglages des commutateurs des 3 Switch S1, S2, S3 de la carte 0-10 V.
Il n'y aura pas de réglage de gain (les plages retenues seront les plages calibrées sur la carte) ni d'offset.

SUJET 4ème PARTIE

Paramétrage pneumatique du système de préhension des biscuits

DURÉE CONSEILLÉE : 1h00

Suite à l'installation de la nouvelle ligne, Nutrition & Santé doit régler la pompe à vide afin d'avoir une dépression qui permette d'attraper les biscuits sans les détériorer et d'effectuer une dépose sans rémanence.

4.1. Analyse du fonctionnement de prise des biscuits

Documents à consulter : **DT23**	Répondre sur **DR7, DR8, DR9**

Q4.1.1 Sur le document réponse **DR7**, donner les noms des différents composants de la chaine pneumatique de la pompe à vide à la ventouse R1, permettant de transférer les biscuits. Pour chaque composant préciser sa fonction dans le circuit pneumatique.

Q4.1.2 Sur le document réponse **DR8**, dessiner les distributeurs dans la position permettant l'aspiration des biscuits, repasser en bleu le circuit de dépression pour le mouvement demandé.

Q4.1.3 Sur le document réponse **DR8**, dessiner les distributeurs dans la position permettant d'assurer le lâcher des biscuits, repasser en rouge le circuit de pression pour le mouvement demandé.

Le service de maintenance souhaite être informé par une alarme si la pression descend en dessous de **0,55 MPa**.

Q4.1.4 Sur le document réponse **DR9**, indiquer les composants du circuit pneumatique qui permettent de répondre à cette exigence.

4.2. Caractérisation du système de préhension

Documents à consulter : **DT24, DT25**	Répondre sur **DR9 et copie**

Afin de déterminer la dépression à exercer sur le biscuit il est demandé de faire une étude dynamique sur ce biscuit.

Hypothèses :

- diamètre de la ventouse **20 mm** ;
- poids du biscuit **20 g** ;
- on prendra une accélération horizontale $\overrightarrow{\Gamma_{G/R_0}}$ de **7g m.s^{-2} ;**
- coefficient d'adhérence du biscuit sur la ventouse en silicone **f = 0,8 ;**
- accélération de la pesanteur **g = 9,81 m.s^{-2}.**

En isolant le biscuit et en faisant le bilan des actions mécaniques extérieures qui y sont appliquées on obtient :

- $\overrightarrow{P_b}$: le poids du biscuit ;
- $\overrightarrow{F_v}$: la force de préhension de la ventouse ;
- $\overrightarrow{R_{v\to b}}$: l'action mécanique de contact ventouse biscuit qui peut être décomposée en une force tangentielle $\overrightarrow{T_{v\to b}}$ et une force normale au plan de contact $\overrightarrow{N_{v\to b}}$.

Q4.2.1 Sur de document réponse **DR9,** représenter les actions mécaniques qui s'appliquent sur le biscuit. **Ne pas tenir compte de l'échelle**

Q4.2.2 Appliquer le Principe Fondamental de la Dynamique pour définir l'action mécanique de l'effort d'aspiration sur le biscuit.

Q4.2.3 En utilisant le document technique **DT24,** en déduire la valeur de l'effort d'aspiration de la ventouse sur le biscuit.

Q4.2.4 Calculer la dépression à exercer pour pouvoir prendre le biscuit.

Q4.2.5 D'après le document technique **DT25**, relevant les tests du service de maintenance sur la prise de biscuits, conclure quant à la possibilité de la ventouse à saisir le biscuit sans dégradation.

Q4.2.6 Calculer le nouveau coefficient de sécurité pris par le service de maintenance.

4.3. Ajustement des paramètres de production

Documents à consulter : **DT25, DT26**	Répondre sur **copie**

Pour éviter la rémanence au niveau de la dépose des biscuits, le constructeur a décidé de souffler de l'air lors du lâcher. Le distributeur pilote le temps de commutation pour permettre de relâcher le biscuit à la pression atmosphérique en utilisant le circuit pneumatique de pression 6 bars.

On souhaite vérifier ce temps de lâcher. En effet, le lâcher est paramétré pour que celui-ci s'effectue lorsque l'on atteint la pression atmosphérique au niveau de la ventouse afin de ne pas détériorer le biscuit. Cela consiste à remplir le tuyau entre le distributeur et la ventouse pour revenir à cette pression.

Nutrition & Santé souhaite une cadence de **220 biscuits par minutes.**

Q4.3.1 En considérant que les trois bras prennent la même durée pour effectuer une prise de biscuit, calculer le temps mis pour une prise de biscuit pour un bras du robot.

On va s'intéresser uniquement au temps de dépose du biscuit.
D'après le document sur le compresseur, le débit de ce dernier est de **2,5 $m^3.min^{-1}$**.

Données :
- les pertes de débit sont d'environ **30 $m^3.h^{-1}$** lié à l'effet éponge du produit ;
- le tuyau est assimilé à un cylindre de diamètre **20 mm** et de longueur **2 m**.

Hypothèse :
- on néglige le volume d'air de la ventouse.

Q4.3.2 Calculer le volume d'air dans le flexible.

Q4.3.3 À partir du débit du compresseur, calculer le temps de remplissage du volume du tuyau.

Q4.3.4 D'après le document technique **DT25**, relever le temps de réponse du distributeur en ouverture et en fermeture. (Tension d'alimentation **24 V**)

Q4.3.5 En déduire le temps nécessaire pour un lâcher rapide du biscuit.

Q4.3.6 D'après le document technique **DT26**, valider le temps de réponse par rapport au cahier des charges du constructeur.

Dossier Technique

Documents techniques : Documents **DT1 à DT26**

- 1ère partie : Etude économique remplacement ramassage des biscuits. (DT1)
- 2ème partie : Adaptation du système convoyeur. (DT2 à DT14)
- 3ème partie : Adaptation du système emballeuse. (DT15 à DT22)
- 4ème partie : Paramétrage pneumatique de la préhension des biscuits. (DT23 à DT26)

Etude Investissement Maintenance Renouvellement

Extrait GMAO sur 3 ans :

Nutrition Santé

GMAO

Machine MOPA

Année	Coûts Pièces €	Coûts Main d'œuvre €	Coûts arrêt de production €	Temps de fonct théorique (heures)
2019	1 725,95	1 818,50	2 400,00	6 240,00
2018	922,72	1 843,40	600,00	6 240,00
2017	850,65	1 423,50	0,00	6 240,00
TOTAL	3 499,32	5 085,40	3 000,00	18 720,00

<u>Rappel</u> : Coût moyen de fonctionnement

Cmf = (Prix d'achat + Dépenses cumulées – Prix de revente) / Quantité produite cumulée

Le prix d'achat de la MOPA : 30 000 €

Disposition des convoyeurs de la nouvelle ligne

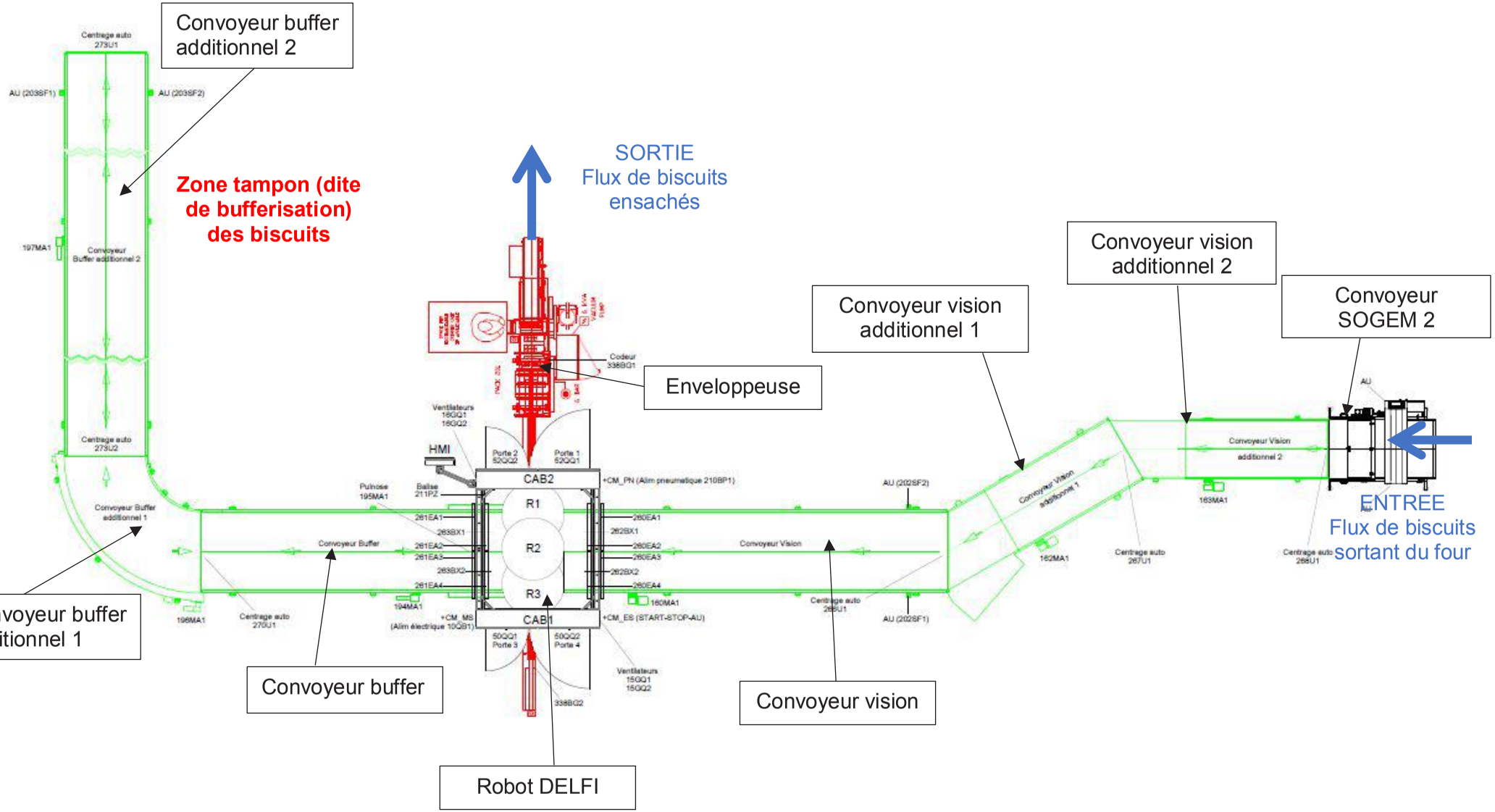

Tournez la page S.V.P.

Convoyeur SOGEM 1 ou SOGEM 2

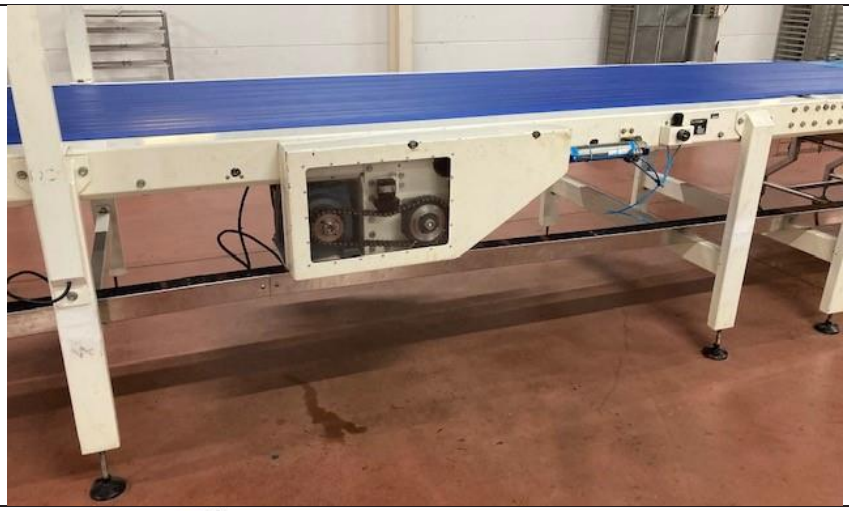	Ligne de convoyage SOGEM 1 ou SOGEM 2 pour transporter les biscuits
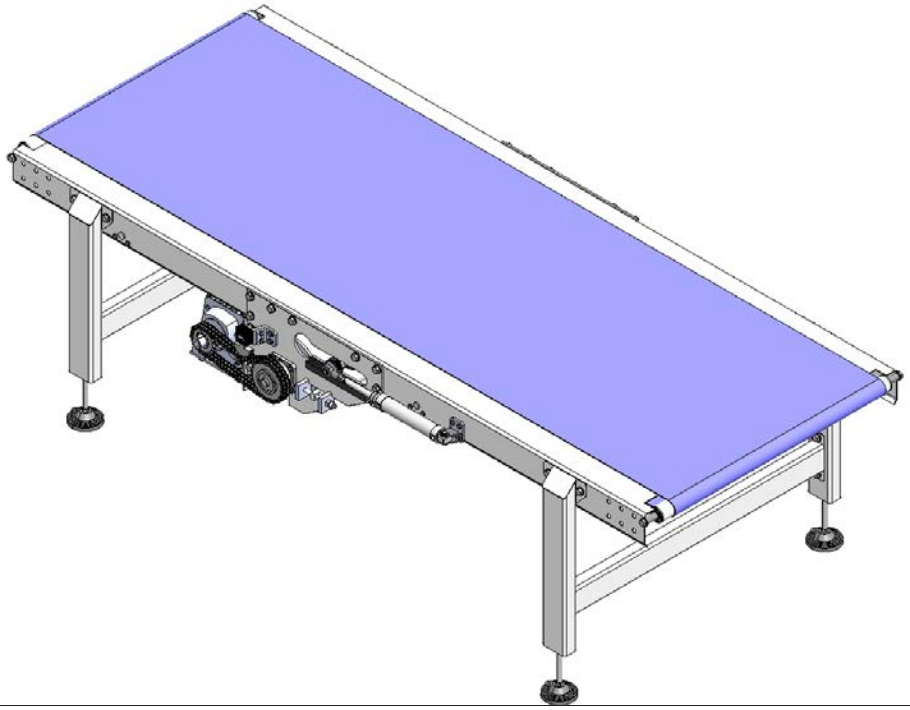	Convoyeur SOGEM 1 ou SOGEM 2 sans les convoyeurs d'extrémité

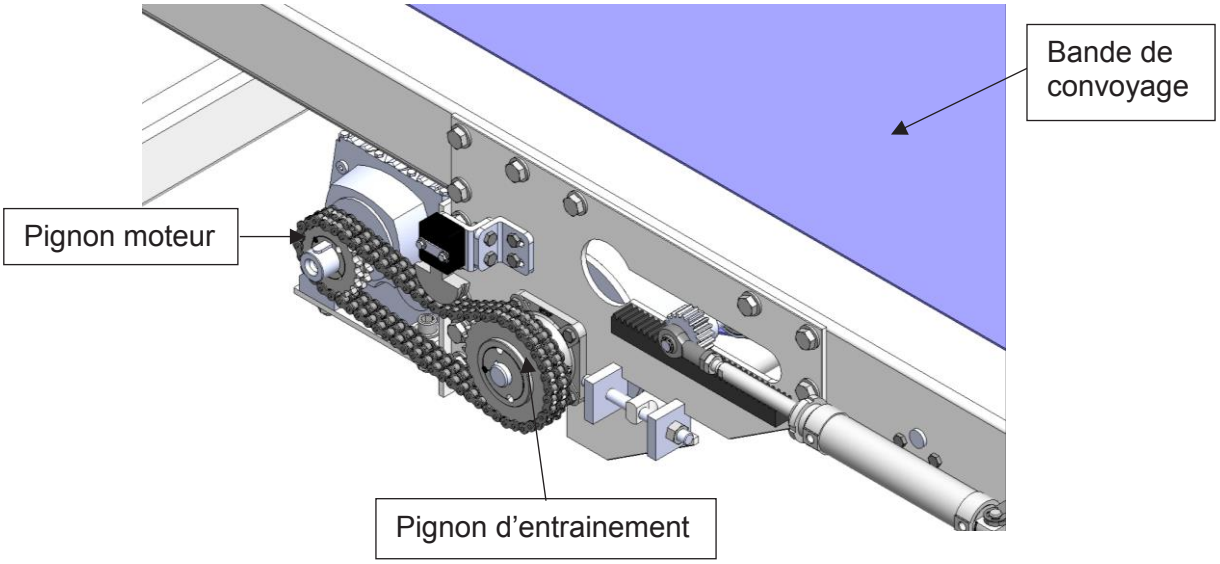

Constituants du guidage de la bande de convoyage

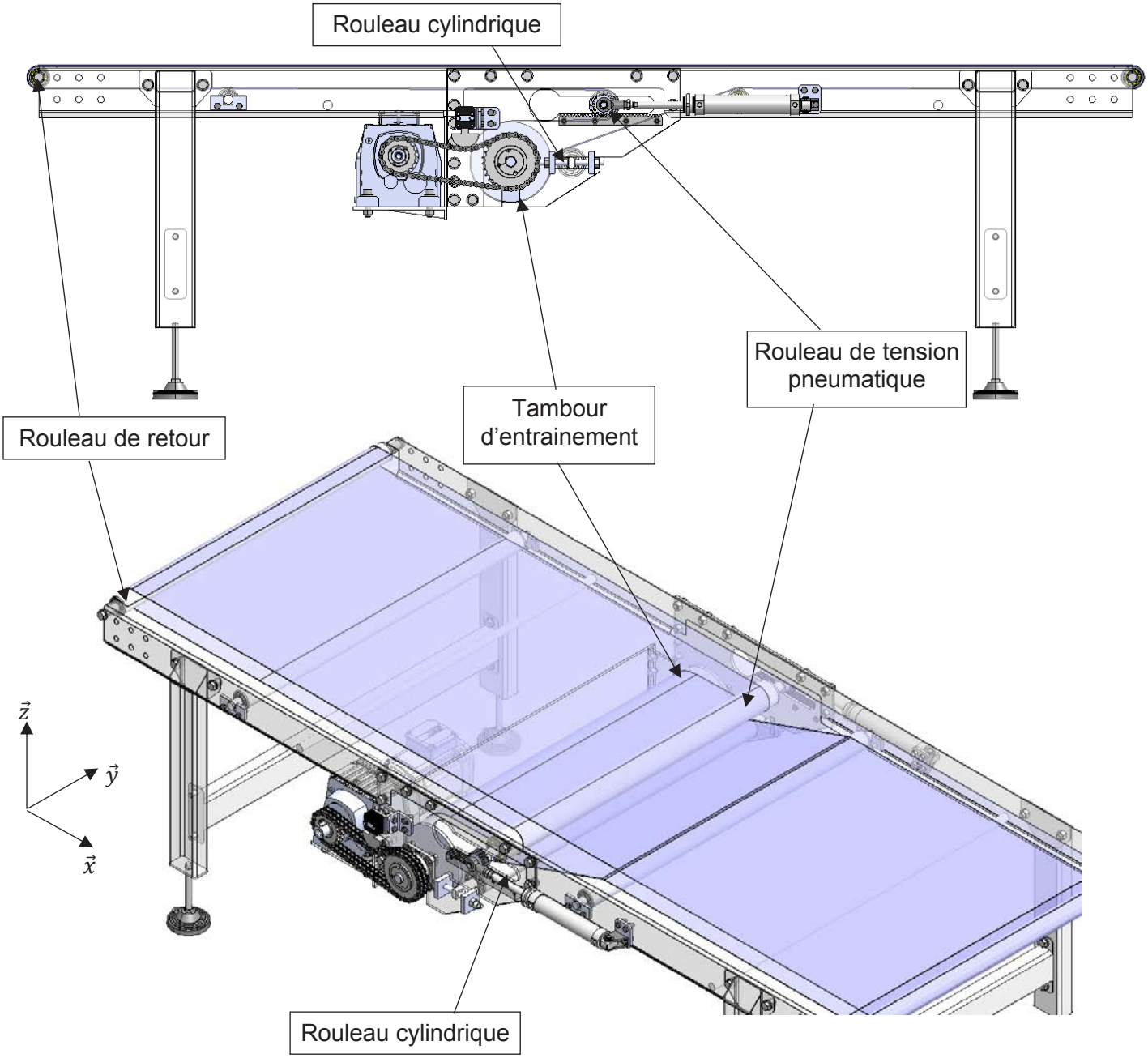

<u>Données caractéristiques</u> :

Diamètre tambour d'entrainement : 220 mm

	Convoyeur SOGEM 1	Convoyeur SOGEM 2
Motoréducteur	LEROY-SOMER	LEROY-SOMER
Type	Cb 2304 S 242.6 LS 71 L	Cb 2304 S 242.6 LS 71 L
Vitesse de sortie	5,98 tr/min	5,92 tr/min
Puissance	0,55 kW Protection IP65 220/380 V 50 Hz	0,55 kW Protection IP55 220/380 V 50 Hz
Transmission		
Moteur	Pignon 20 dents alésage 40	Pignon 20 dents alésage 40
Tambour	Pignon 30 dents alésage 30	Pignon 15 dents alésage 30

Représentation système pignons-chaîne

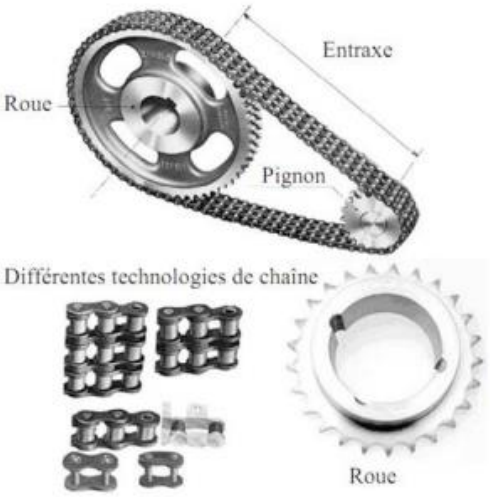

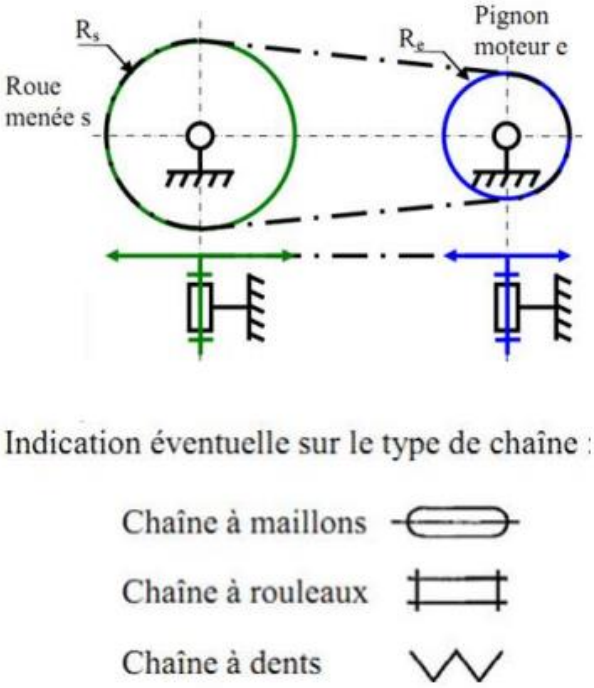

Elément de guidage tambour d'entrainement

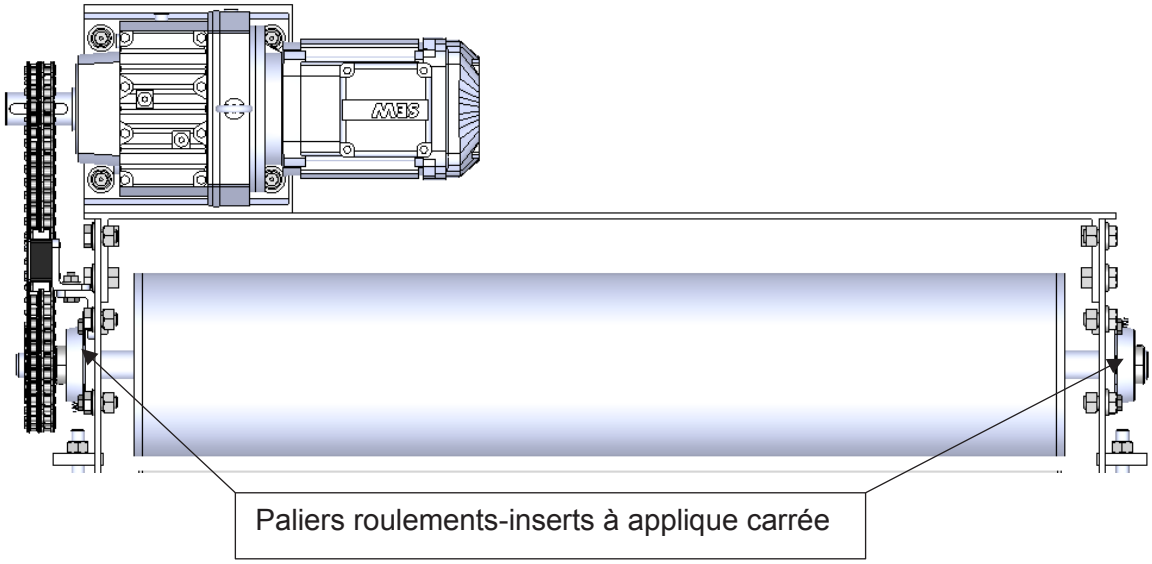

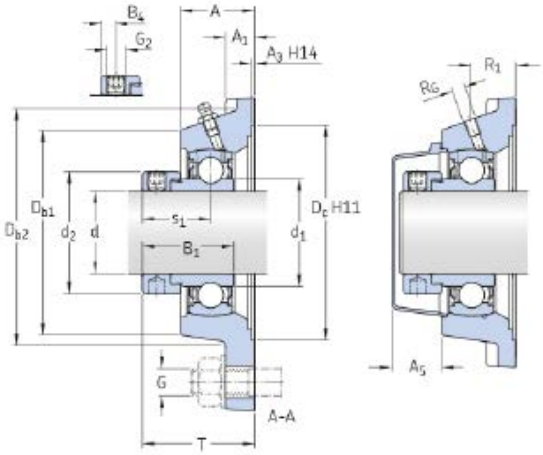

Documentation motoréducteur convoyeur SOGEM 2

E1 - Grilles de sélection : mono-vitesse

4 pôles 1500 min-1

IP 55 - S1
Cl. F - ΔT 80 K

EFF 2

RÉSEAU Δ 230 / Y 400 V ou Δ 400 V **50 Hz**

Type	Puissance nominale à 50 Hz	Vitesse nominale	Couple nominal	Intensité nominale	Facteur de puissance			Rendement			Courant démarrage / Courant nominal	Couple démarrage / Couple nominal	Couple maximal / Couple nominal	Puissance apparente nominale	Courbe de couple*	Moment d'inertie	Masse
	P_N kW	N_N min^{-1}	C_N N.m	$I_{N(400V)}$ A	50 %	Cos φ 75 %	100 %	50 %	η 75 %	100 %	I_D / I_N	M_D / M_N	M_M / M_N	kVA_N	N°	J kg.m²	IM B3 kg
LS 56 L	0,09	1400	0,6	0,39	0,42	0,52	0,60	42,8	49,6	55	3,2	2,8	2,8	0,27	2	0,00025	4
LS 63 M	0,12	1380	0,8	0,44	0,47	0,58	0,70	46,8	54	56	3,2	2,5	2,4	0,31	2	0,00035	4,8
LS 63 M	0,18	1390	1,2	0,64	0,44	0,55	0,65	51	58	62	3,7	2,7	2,7	0,45	2	0,00048	5
LS 71 L	0,25	1425	1,7	0,80	0,45	0,56	0,65	60	67	69	4,6	2,7	2,9	0,56	2	0,00068	6,4
LS 71 L	0,37	1420	2,5	1,06	0,47	0,59	0,70	66	72	72	4,9	2,4	2,8	0,73	2	0,00085	7,3
LS 71 L	0,55	1400	3,8	1,62	0,49	0,62	0,70	65	70	70	4,8	2,3	2,5	1,12	2	0,0011	8,3
LS 80 L	0,55	1410	3,8	1,42	0,55	0,68	0,76	62	69,3	73,4	4,5	2	2,3	1	7	0,0013	8,2
LS 80 L	0,75	1400	5,1	2,01	0,59	0,71	0,77	66	70	70	4,5	2	2,2	1,4	7	0,0018	9,3
LS 80 L	0,9	1425	6	2,44	0,54	0,67	0,73	70	73	73	5,8	3	3	1,6	6	0,0024	10,9

Information produit

SEW EURODRIVE

Dénomination catalogue

R77DRN90SR6
Motoréducteurs à engrenages cylindriques R..DRN.. (IE3)

Données produit

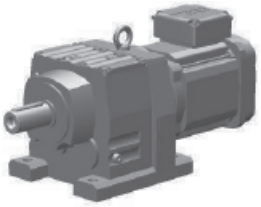

Vitesse nominale moteur	[1/min]	: 966
Vitesse de sortie	[1/min]	: 5,8
Rapport de réduction global		: 166,59
Couple de sortie	[Nm]	: 900
Facteur d'utilisation SEW fB		: 0,90
Position de montage		: M1
Peinture d'apprêt/de finition		: 7031 Gris bleu (51370310)
Position connecteur / boîte à bornes	[°]	: 270
Entrée de câble / Position connecteur		: 2
Arbre de sortie	[mm]	: 40x80
Charge radiale de sortie adm. pour n=950	[N]	: 9040
Qté. lubrifiant 1er réducteur	[litre(s)]	: 1,2
Puissance moteur	[kW]	: 0,55
Durée de service		: S1-100%
Classe de rendement		: IE3
Rendement (50 / 75 / 100 % Pn)	[%]	: 73,46 / 76,67 / 77,2
Marquage CE		: oui
Tension moteur	[V]	: 230/400
Schéma de branchement		: R13
Fréquence	[Hz]	: 50
Courant nominal	[A]	: 2,65 / 1,52
cos phi		: 0,65
Classe d'isolation		: 130(B)
Indice de protection moteur		: IP54
Spécifications de construction		: Europe (CE)
Moments d'inertie (rapportés au côté entrée)	[10^{-4} kgm²]	: 54,00
Poids	[kg]	: 52,00

Exécutions supplémentaires

Arbre de sortie: 40x80 mm

Tournez la page S.V.P.

Schéma de puissance ancienne ligne de convoyage

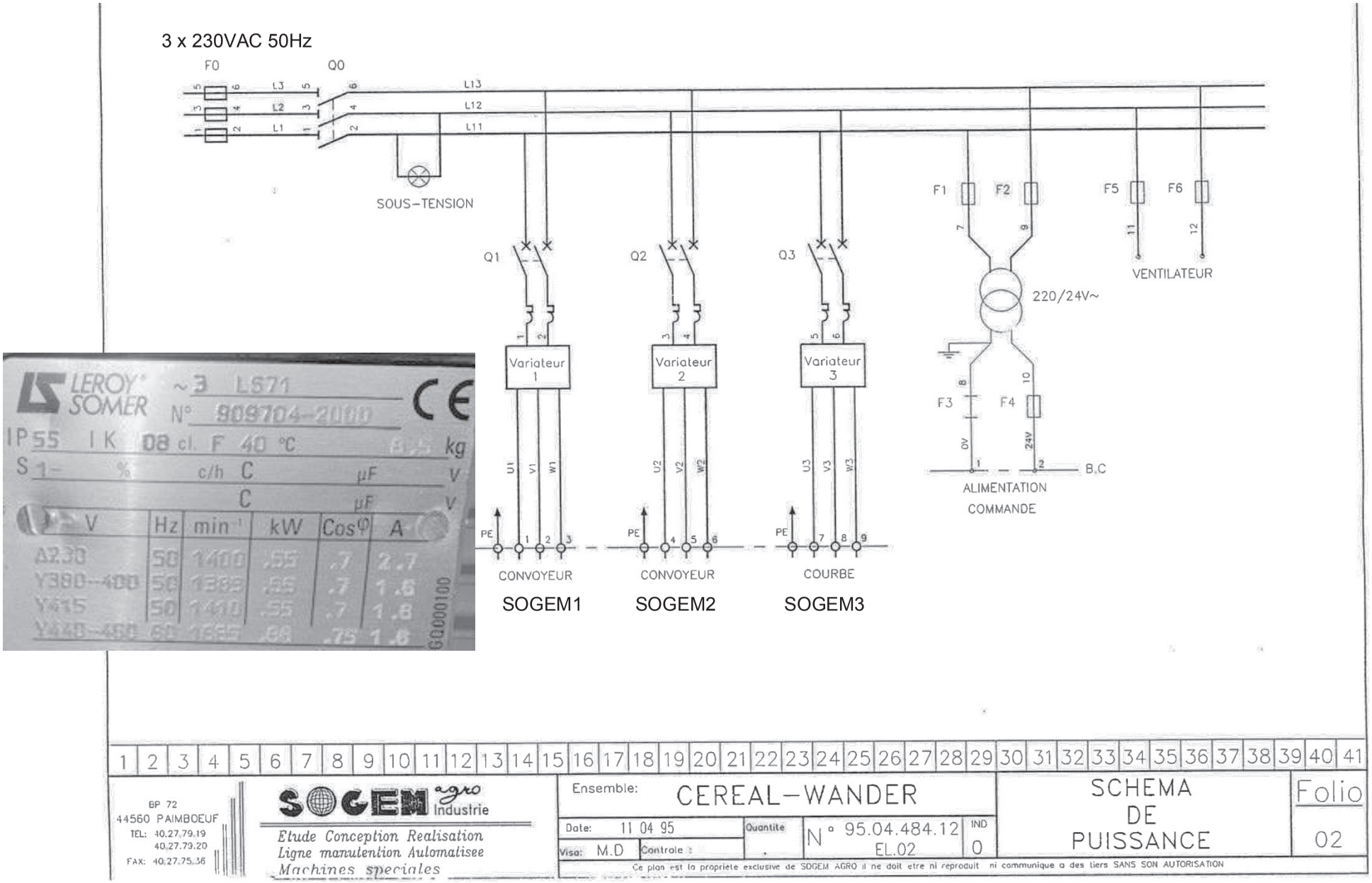

Schémas électriques des convoyeurs SOGEM 1 et 2

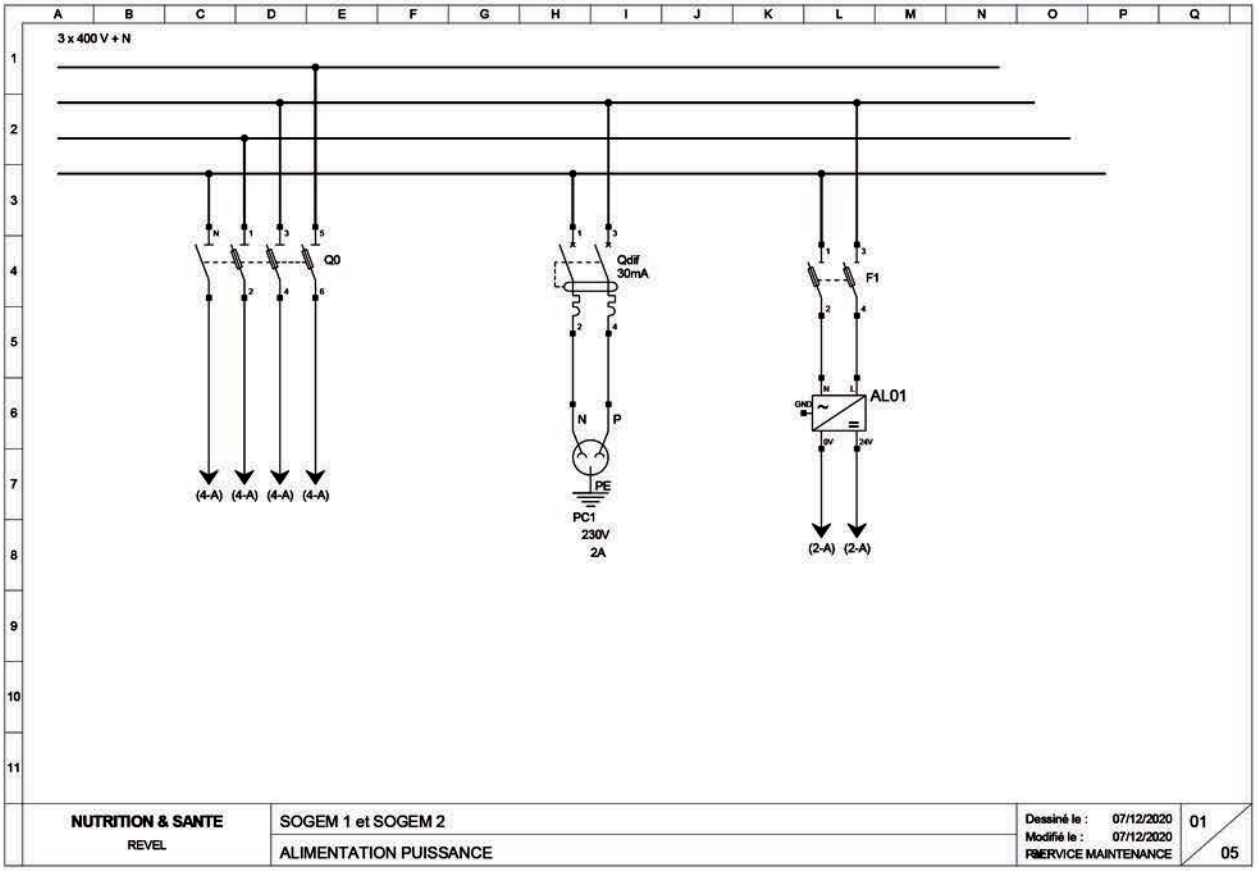

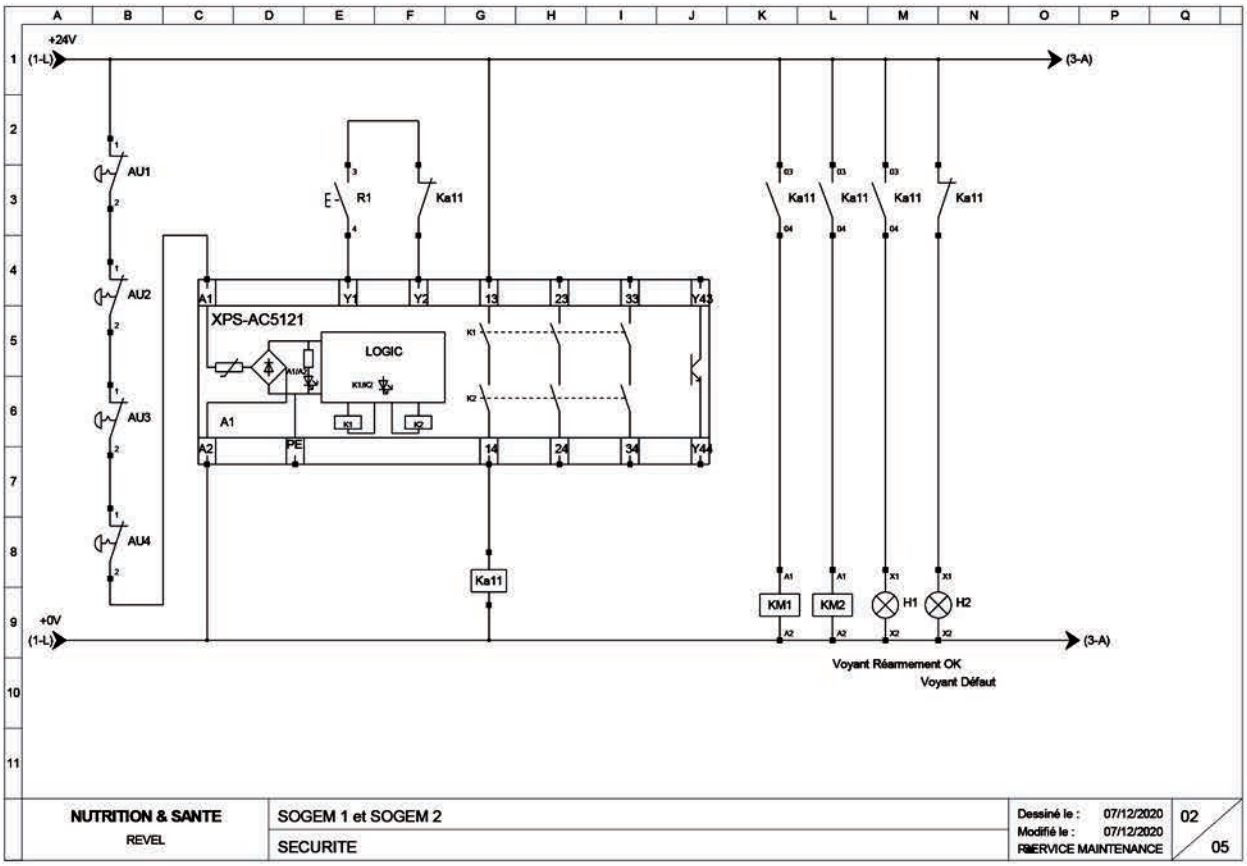

Tournez la page S.V.P.

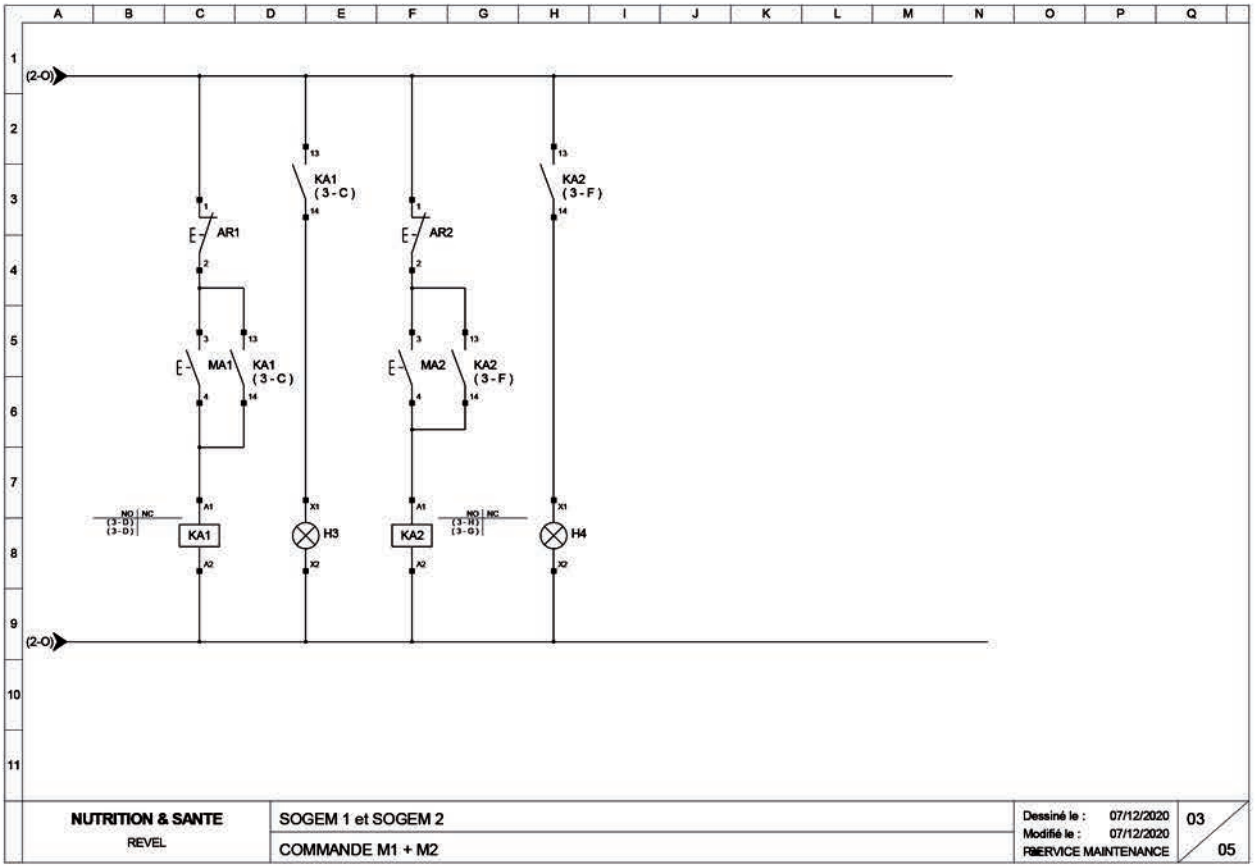

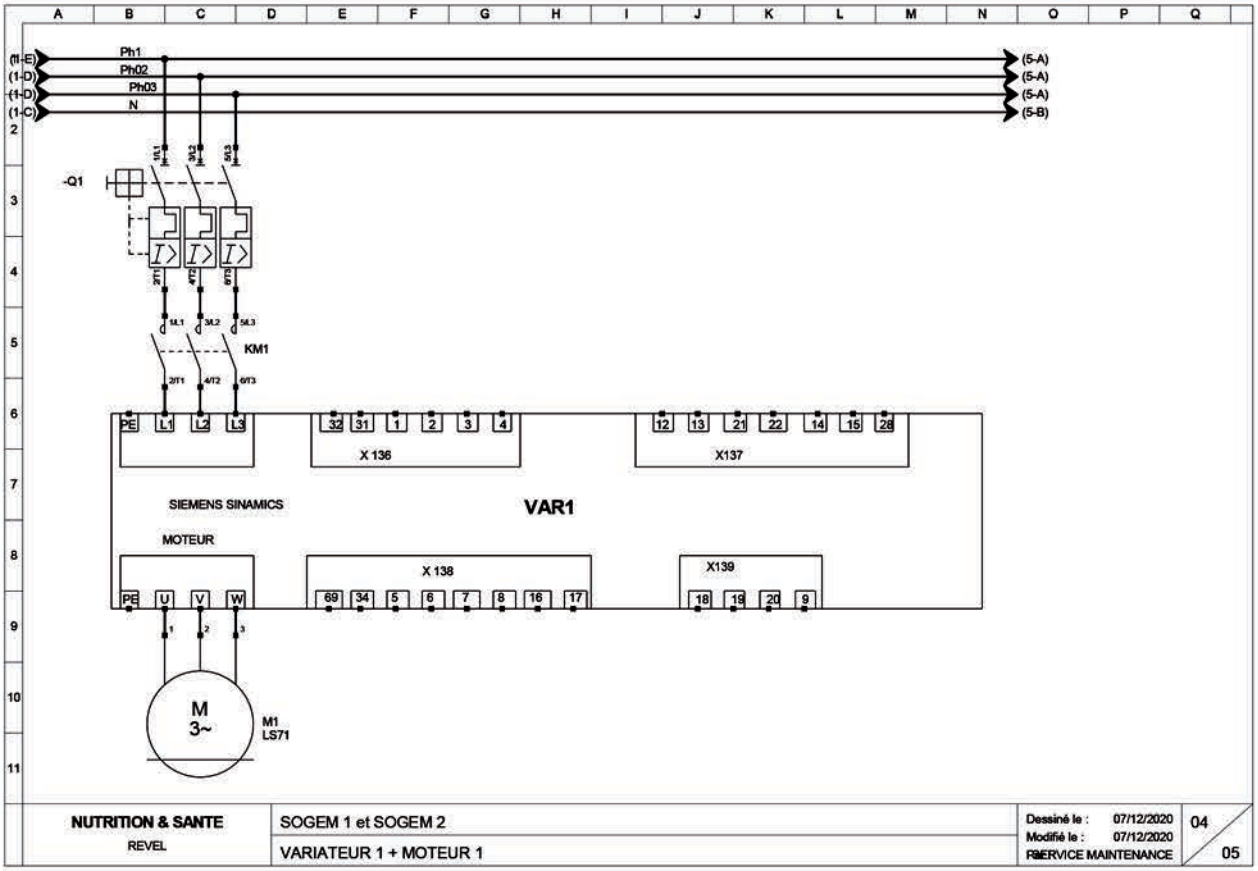

Folio 5 idem folio 4 pour 2ème moteur

Caractéristiques du moteur SOGEM 2

effiDRIVE®

Les types DR.. / DRN / DR2.. sont conformes aux prescriptions de la norme CEI 60034-30-1 et proposent donc le moteur adéquat pour les classes de rendement IE1, IE2, IE3 et IE4. Le marquage IE et le rendement correspondants ainsi que les indications concernant les homologations par pays sont gravés sur la plaque signalétique.

En plus des produits du système modulaire pour économie d'énergie, les solutions effiDRIVE® vous apportent un conseil expert en efficacité énergétique et des prestations de service modulaires personnalisables. Informez-vous sur nos solutions d'économie d'énergie.

- Exécution DRS / DR2S.. = IE1
  - 2, 4 ou 6 pôles
  - Puissances de 0,09 kW à 225 kW
- Exécution DRE..J = IE2
  - 4 pôles
  - Puissances de 0,37 kW à 5,5 kW
- Exécution DRN.. = IE3
  - 2, 4, 6 ou 8 pôles
  - Puissances de 0,09 kW à 375 kW
- Exécution DRU...J = IE4
  - 4 pôles
  - Puissances de 0,18 kW à 4 kW

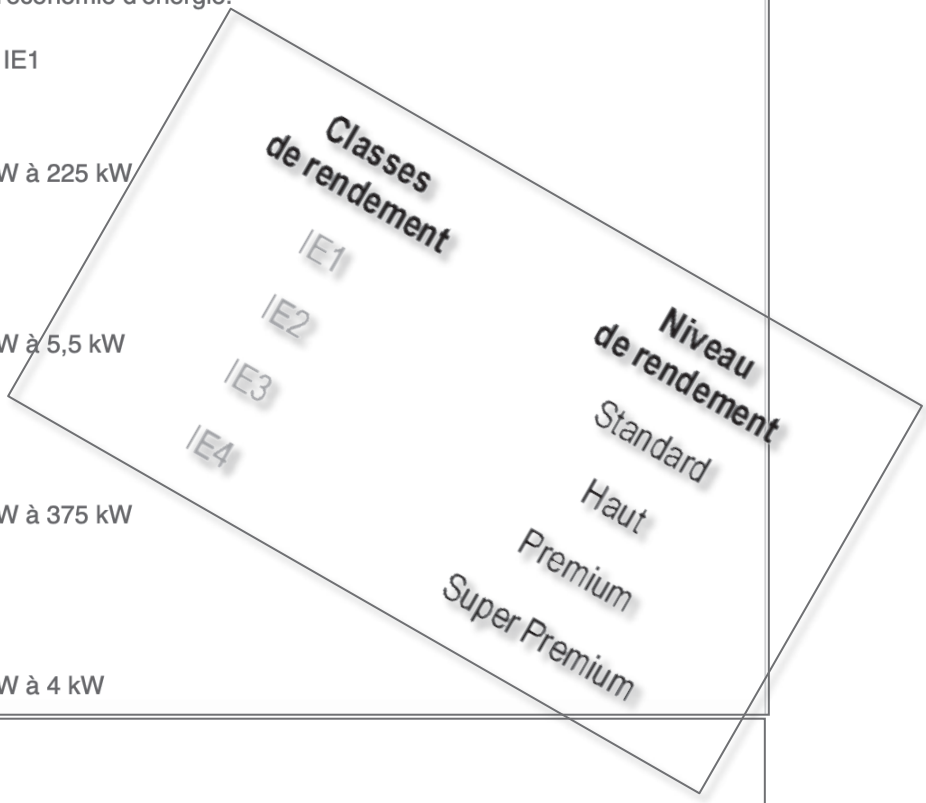

SEW EURODRIVE

Données moteur

Moteur standard	Prix : 826 € HT
Codification	DR2S80MK6
Puissance:	0,55 kW
Facteur de charge :	100 %
Rendement:	65,9%

Moteur à économie d'énergie	Prix : 896 € HT
Codification	DRN90SR6
Puissance:	0,55 kW
Facteur de charge :	100 %
Rendement:	77.2

Base de calcul

Durée de cycle		Coûts	
Heures de fonctionnement par jour	24	Prix du kWh	0,15 EUR
Jours par semaine	5		
Semaines par an	50	Facteur de conversion CO_2	0,572 kg/kWh

Tournez la page S.V.P.

Choix et câblage variateur

Plaque signalétique et caractéristiques techniques

La plaque signalétique du variateur fournit les caractéristiques techniques les plus importantes ainsi que le numéro de référence. La plaque signalétique se trouve

- sur la face avant du variateur, une fois la plaque d'obturation du pupitre opérateur retir
- sur le côté du radiateur.

	Puissance de sortie assignée	Courant de sortie assigné	Numéro de référence			
	basé(e) sur une surcharge faible		Sans filtre		Avec filtre	
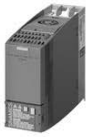 Frame Size A	0,55 kW	1,7 A	6SL3210-1KE11-8U	1	6SL3210-1KE11-8A	1
	0,75 kW	2,2 A	6SL3210-1KE12-3U	1	6SL3210-1KE12-3A	1
	1,1 kW	3,1 A	6SL3210-1KE13-2U	1	6SL3210-1KE13-2A	1
	1,5 kW	4,1 A	6SL3210-1KE14-3U	1	6SL3210-1KE14-3A	1
	2,2 kW	5,6 A	6SL3210-1KE15-8U	1	6SL3210-1KE15-8A	1
	3,0 kW	7,3 A	6SL3210-1KE17-5U	1	6SL3210-1KE17-5A	1
	4,0 kW	8,8 A	6SL3210-1KE18-8U	1	6SL3210-1KE18-8A	1
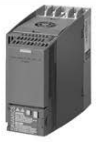 Frame Size B	5,5 kW	12,5 A	6SL3210-1KE21-3U	1	6SL3210-1KE21-3A	1
	7,5 kW	16,5 A	6SL3210-1KE21-7U	1	6SL3210-1KE21-7A	1
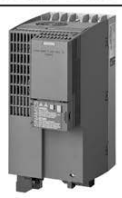 Frame Size C	11,0 kW	25,0 A	6SL3210-1KE22-6U	1	6SL3210-1KE22-6A	1
	15,0 kW	31,0 A	6SL3210-1KE23-2U	1	6SL3210-1KE23-2A	1
	18,5 kW	37,0 A	6SL3210-1KE23-8U	1	6SL3210-1KE23-8A	1
SINAMICS G120C USS/MB (USS, Modbus RTU)				B		B
SINAMICS G120C DP (PROFIBUS)				P		P
SINAMICS G120C PN (PROFINET, EtherNet/IP)				F		F
SINAMICS G120C CANopen				C		C

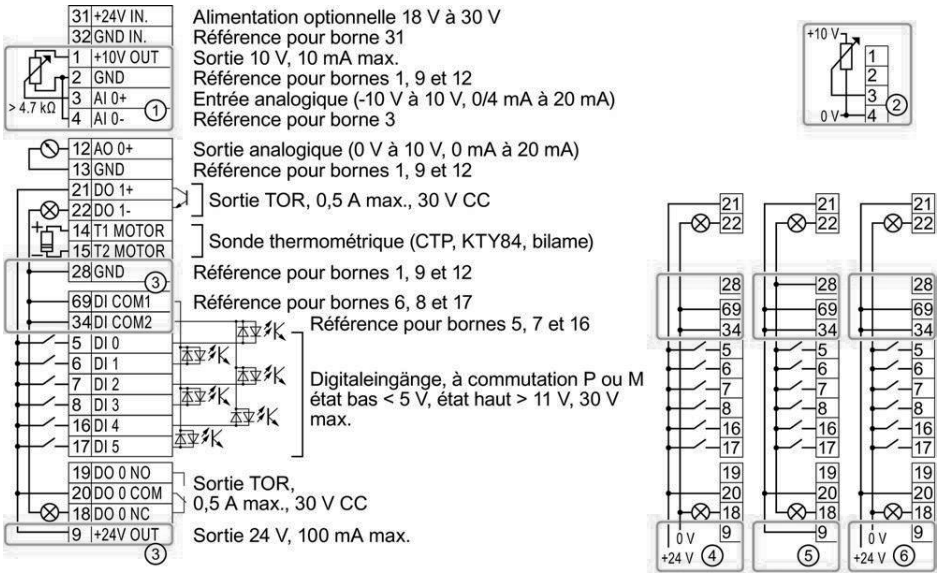

Variantes de câblage des borniers

① L'entrée analogique est alimentée par la tension interne de 10 V.

② L'entrée analogique est alimentée par une source de tension externe de 10 V.

③ Câblage en cas d'utilisation des alimentations internes. Raccordement d'un contact à commutation P.

④ Câblage en cas d'utilisation d'alimentations externes. Raccordement d'un contact à commutation P.

⑤ Câblage en cas d'utilisation des alimentations internes. Raccordement d'un contact à commutation M.

⑥ Câblage en cas d'utilisation d'alimentations externes. Raccordement d'un contact à commutation M.

6. Transférer les données de la plaque signalétique du moteur dans le variateur :

6.1. EUR/USA P100___ OK — Norme du moteur
KW 50HZ CEI
HP 60HZ NEMA
KW 60HZ CEI 60 Hz

6.2. MOT VOLT P304___ OK — Tension nominale

6.3. MOT CURR P305___ OK — Courant nominal

6.4. MOT POW P307___ OK — Puissance CEI (kW)
NEMA (HP)

6.5.

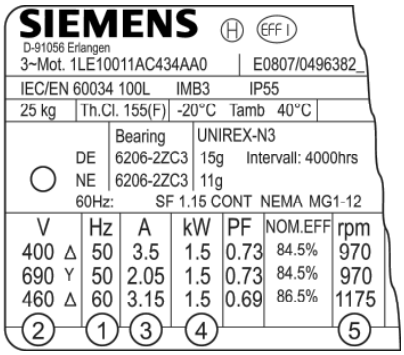

MOT RPM P311___ OK — Vitesse nominale

7. MOT ID P1900___ OK — Identification des paramètres moteur

Sélectionner la méthode employée par le variateur pour mesurer les paramètres du moteur raccordé :

OFF — Pas de mesure des paramètres moteur.

STIL ROT — Réglage recommandé : Mesure des paramètres moteur à l'arrêt et avec moteur tournant.

STILL — Mesure des paramètres moteur à l'arrêt.

Sélectionner ce réglage si l'un des cas suivants se présente :

- Le type de régulation "SPD N EN" a été sélectionné, mais le moteur ne peut pas tourner librement – p. ex. dans le cas d'une zone de déplacement limitée mécaniquement.
- Une commande U/f a été sélectionnée comme type de régulation, p. ex. "VF LIN" ou "VF QUAD".

ROT — Mesure des paramètres moteur avec moteur tournant.

8. MAc PAr P15___ OK — Pour les interfaces du variateur, sélectionner le réglage par défaut approprié pour l'application prévue. Les réglages par défaut possibles sont décrits à la section : Préréglages des bornes (Page 25).

9.

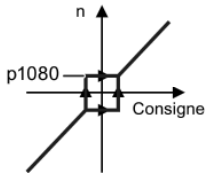

MIN RPM P1080___ OK — Régler la vitesse minimale du moteur.

Caractéristiques disjoncteur Siemens

© Siemens AG 2011

Tableau de sélection et références de commande

CLASSE 10, sans/avec bloc de contacts auxiliaires transversal (1 NO + 1 NF)[1)]

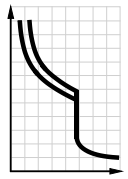

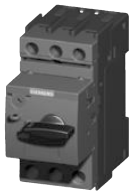
3RV20 11-0AA10

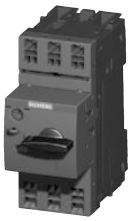
3RV20 11-0EA20

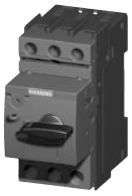
3RV20 21-4AA10

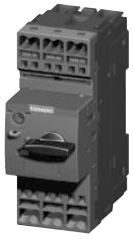
3RV20 21-4AA20

Courant assigné	Convient pour moteurs triphasés[2)] avec *P*	Plage de réglage Déclencheurs thermiques de surcharge	Déclencheurs de surintensité instantanés	Pouvoir de coupure en court-circuit sous 400 V CA	CL	Bornes à vis	UDC*	CL	Bornes à ressort	UDC*
I_n			$I >$	I_{cu}		N° de réf.			N° de réf.	
A	kW	A	A	kA						
Taille S00										
0,16	0,04	0,11 ... 0,16	2,1	100	►	**3RV20 11-0AA1□**	1 U	►	**3RV20 11-0AA2□**	1 U
0,2	0,06	0,14 ... 0,2	2,6	100	►	**3RV20 11-0BA1□**	1 U	►	**3RV20 11-0BA2□**	1 U
0,25	0,06	0,18 ... 0,25	3,3	100	►	**3RV20 11-0CA1□**	1 U	►	**3RV20 11-0CA2□**	1 U
0,32	0,09	0,22 ... 0,32	4,2	100	►	**3RV20 11-0DA1□**	1 U	►	**3RV20 11-0DA2□**	1 U
0,4	0,09	0,28 ... 0,4	5,2	100	►	**3RV20 11-0EA1□**	1 U	►	**3RV20 11-0EA2□**	1 U
0,5	0,12	0,35 ... 0,5	6,5	100	►	**3RV20 11-0FA1□**	1 U	►	**3RV20 11-0FA2□**	1 U
0,63	0,18	0,45 ... 0,63	8,2	100	►	**3RV20 11-0GA1□**	1 U	►	**3RV20 11-0GA2□**	1 U
0,8	0,18	0,55 ... 0,8	10	100	►	**3RV20 11-0HA1□**	1 U	►	**3RV20 11-0HA2□**	1 U
1	0,25	0,7 ... 1	13	100	►	**3RV20 11-0JA1□**	1 U	►	**3RV20 11-0JA2□**	1 U
1,25	0,37	0,9 ... 1,25	16	100	►	**3RV20 11-0KA1□**	1 U	►	**3RV20 11-0KA2□**	1 U
1,6	0,55	1,1 ... 1,6	21	100	►	**3RV20 11-1AA1□**	1 U	►	**3RV20 11-1AA2□**	1 U
2	0,75	1,4 ... 2	26	100	►	**3RV20 11-1BA1□**	1 U	►	**3RV20 11-1BA2□**	1 U
2,5	0,75	1,8 ... 2,5	33	100	►	**3RV20 11-1CA1□**	1 U	►	**3RV20 11-1CA2□**	1 U
3,2	1,1	2,2 ... 3,2	42	100	►	**3RV20 11-1DA1□**	1 U	►	**3RV20 11-1DA2□**	1 U
4	1,5	2,8 ... 4	52	100	►	**3RV20 11-1EA1□**	1 U	►	**3RV20 11-1EA2□**	1 U
5	1,5	3,5 ... 5	65	100	►	**3RV20 11-1FA1□**	1 U	►	**3RV20 11-1FA2□**	1 U
6,3	2,2	4,5 ... 6,3	82	100	►	**3RV20 11-1GA1□**	1 U	►	**3RV20 11-1GA2□**	1 U
8	3	5,5 ... 8	104	100	►	**3RV20 11-1HA1□**	1 U	►	**3RV20 11-1HA2□**	1 U
10	4	7 ... 10	130	100	►	**3RV20 11-1JA1□**	1 U	►	**3RV20 11-1JA2□**	1 U
12,5	5,5	9 ... 12,5	163	100	►	**3RV20 11-1KA1□**	1 U	►	**3RV20 11-1KA2□**	1 U
16	7,5	11 ... 16	208	55	►	**3RV20 11-4AA1□**	1 U	►	**3RV20 11-4AA2□**	1 U
Taille S0										
16	7,5	11 ... 16	208	55	►	**3RV20 21-4AA1□**	1 U	►	**3RV20 21-4AA2□**	1 U
20	7,5	14 ... 20	260	55	►	**3RV20 21-4BA1□**	1 U	►	**3RV20 21-4BA2□**	1 U
22	11	17 ... 22	286	55	►	**3RV20 21-4CA1□**	1 U	►	**3RV20 21-4CA2□**	1 U
25	11	20 ... 25	325	55	►	**3RV20 21-4DA1□**	1 U	►	**3RV20 21-4DA2□**	1 U
28	15	23 ... 28	364	55	►	**3RV20 21-4NA1□**	1 U	►	**3RV20 21-4NA2□**	1 U
32	15	27 ... 32	400	55	►	**3RV20 21-4EA1□**	1 U	►	**3RV20 21-4EA2□**	1 U
36	18,5	30 ... 36	432	20	►	**3RV20 21-4PA1□**	1 U		--	
40	18,5	34 ... 40	480	20	►	**3RV20 21-4FA1□**	1 U		--	

Complément au N° de réf.
- sans bloc de contacts auxiliaires transversal **0**
- avec bloc de contacts auxiliaires transversal (1 NO + 1 NF) **5**

[1)] Les disjoncteurs 3RV20. 1-..A.0 à 32 A sont également disponibles avec raccordement par cosses de câbles ronds. Pour cela, remplacer le N° de réf. se trouvant à la 11e position par un **"4"** : par ex. 3RV20 11-0AA**40**.

[2)] Valeur indicative pour moteurs normalisés tétrapolaires sous 50 Hz 400 V CA. Les valeurs à prendre en compte sont les caractéristiques de démarrage et les valeurs assignées du moteur à protéger.

Blocs de contacts auxiliaires et accessoires supplémentaires à commander séparément (voir "Accessoires" --> "Accessoires montables").

*** Livraisons par quantités unitaires indivisibles.**
Illustrations similaires

Caractéristiques contacteur Schneider

Références

TeSys D

Contacteurs TeSys

Contacteurs TeSys D pour commande de moteurs jusqu'à 30 kW sous 400 V, en AC-3

Avec raccordement par bornes à ressort

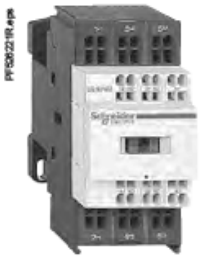

LC1 D123●●

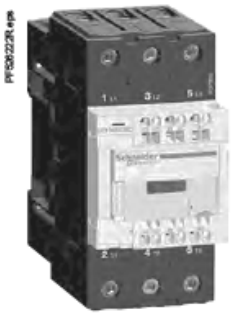

LC1 D65A3●●

Contacteurs tripolaires

Puissances normalisées des moteurs triphasés 50/60 Hz en catégorie AC-3 (θ ≤ 60 °C)							Courant assigné d'emploi en AC-3 440 V jusqu'à	Contacts auxiliaires instantanés		Référence de base à compléter par le repère de la tension (2) / Fixation (1)
220 V 230 V	380 V 400 V	415 V	440 V	500 V	660 V 690 V	1000 V				
kW	kW	kW	kW	kW	kW	kW	A			
Raccordement puissance et commande par bornes à ressort										
2,2	4	4	4	5,5	5,5		9	1	1	**LC1D093●●**
3	5,5	5,5	5,5	7,5	7,5		12	1	1	**LC1D123●●**
4	7,5	9	9	10	10		18	1	1	**LC1D183●●**
5,5	11	11	11	15	15		25	1	1	**LC1D253●●**
7,5	15	15	15	18,5	18,5		32 (4)	1	1	**LC1D323●●**
Raccordement puissance par connecteurs EverLink® à vis BTR (5) et contrôle par bornes à ressort										
11	18,5	22	22	22	30		40	1	1	**LC1D40A3●●** (6)
15	22	25	30	30	33		50	1	1	**LC1D50A3●●** (6)
18,5	30	37	37	37	37		65	1	1	**LC1D65A3●●** (6)

Raccordement par cosses Faston

Ces contacteurs sont équipés de cosses Faston : 2 x 6,35 mm sur les pôles puissance et 1 x 6,35 mm sur les bornes de la bobine et des auxiliaires. Pour les contacteurs LC1 D09 et LC1 D12 uniquement, dans la référence choisie ci-dessus, remplacer le chiffre 3 par 9.
Exemple : **LC1 D093●●** devient **LC1 D099●●**.

Eléments séparés

Blocs de contacts auxiliaires et modules additifs : voir pages B8/15 à B8/21.

(1) LC1 D09 à D32 : encliquetage sur profilé ⊥ de 35 mm AM1 DP ou par vis.
(2) Repères des tensions du circuit de commande existantes (délai variable, consulter notre agence régionale) :

Courant alternatif												
Volts	**24**	**42**	**48**	**110**	**115**	**220**	**230**	**240**	**380**	**400**	**415**	**440**
LC1 D09 D65A												
50/60 Hz	B7	D7	E7	F7	FE7	M7	P7	U7	Q7	V7	N7	R7
Courant continu												
Volts	**12**	**24**	**36**	**48**	**60**	**72**	**110**	**125**	**220**	**250**	**440**	
LC1 D09 D65A (bobines antiparasitées d'origine, par diode d'écrêtage bidirectionnel)												
U 0,75 1,25 Uc	JD	BD	CD	ED	ND	SD	FD	GD	MD	UD	RD	
Basse consommation												
Volts ⎓	**5**	**12**	**20**	**24**	**48**	**110**	**220**	**250**				
LC1 D09...D32 (bobines antiparasitées d'origine)												
U 0,8 1,25 Uc	AL	JL	ZL	BL	EL	FL	ML	UL				

Autres tensions de 5 à 690 V, voir pages B8/25 à B8/28.
*(3) Les masses indiquées sont celles des contacteurs pour circuit de commande en courant alternatif. Pour circuit de commande en courant continu ou basse consommation ajouter 0,160 kg de **LC1 D09** à **D32** et 0,075 kg de **LC1 D40A** à **D65A**.*
*(4) A câbler impérativement avec 2 câbles de 4 mm² en parallèle du côté amont. Du côté aval, il est possible d'utiliser le bornier aval **LAD 331** (technologie Quickfit, voir page B1/18). Dans le cas d'un raccordement avec un seul câble, le produit est limité à 25 A (moteurs 11 kW/400 V).*
*(5) Vis BTR : à 6 pans creux. En accord avec les règles locales d'habilitation électrique, l'utilisation d'une clé Allen n°4 isolée est requise (référence **LAD ALLEN4**, voir page B8/21).*
*(6) Avec le kit basse consommation **LA4 DBL** (voir page B8/19).*

Tournez la page S.V.P.

Caractéristiques de la chaine à taquets

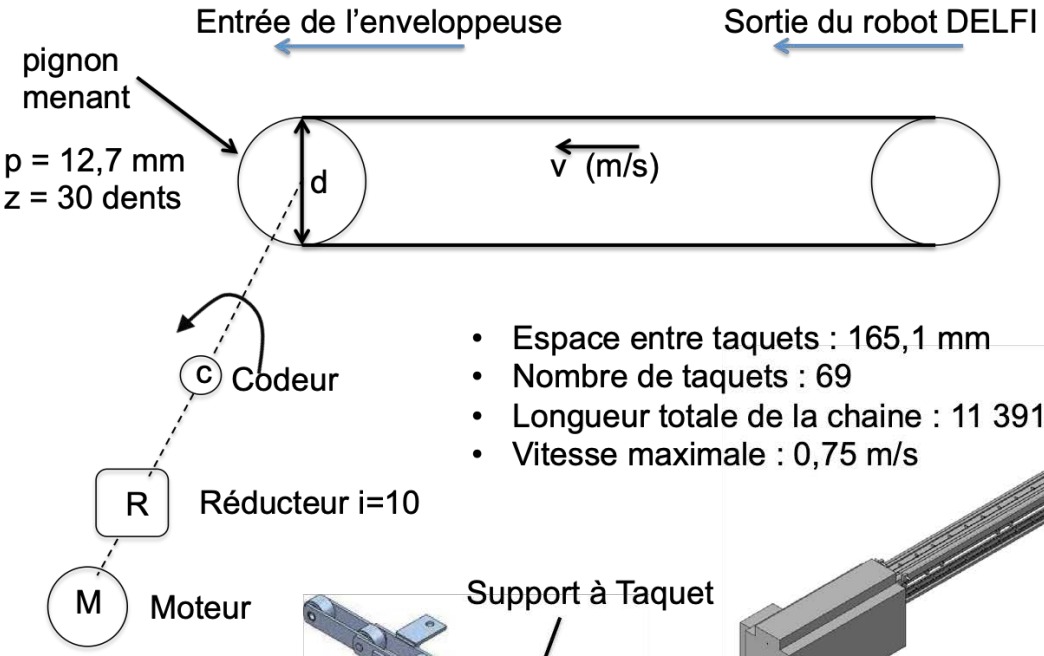

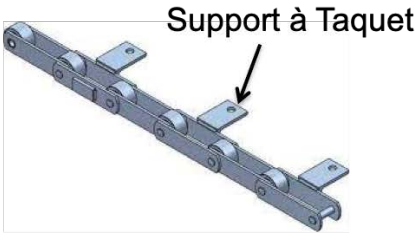

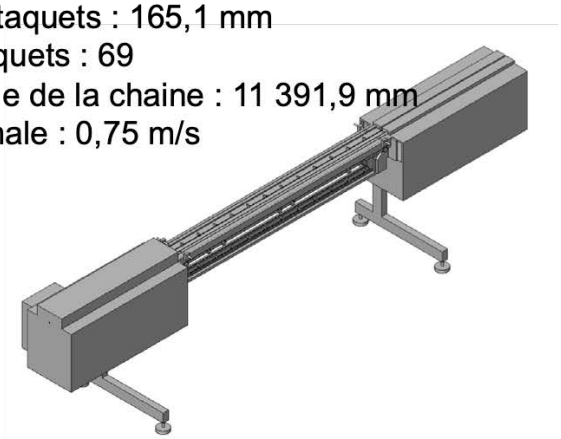

- Espace entre taquets : 165,1 mm
- Nombre de taquets : 69
- Longueur totale de la chaine : 11 391,9 mm
- Vitesse maximale : 0,75 m/s

Exemple d'illustration d'une chaîne à taquets.

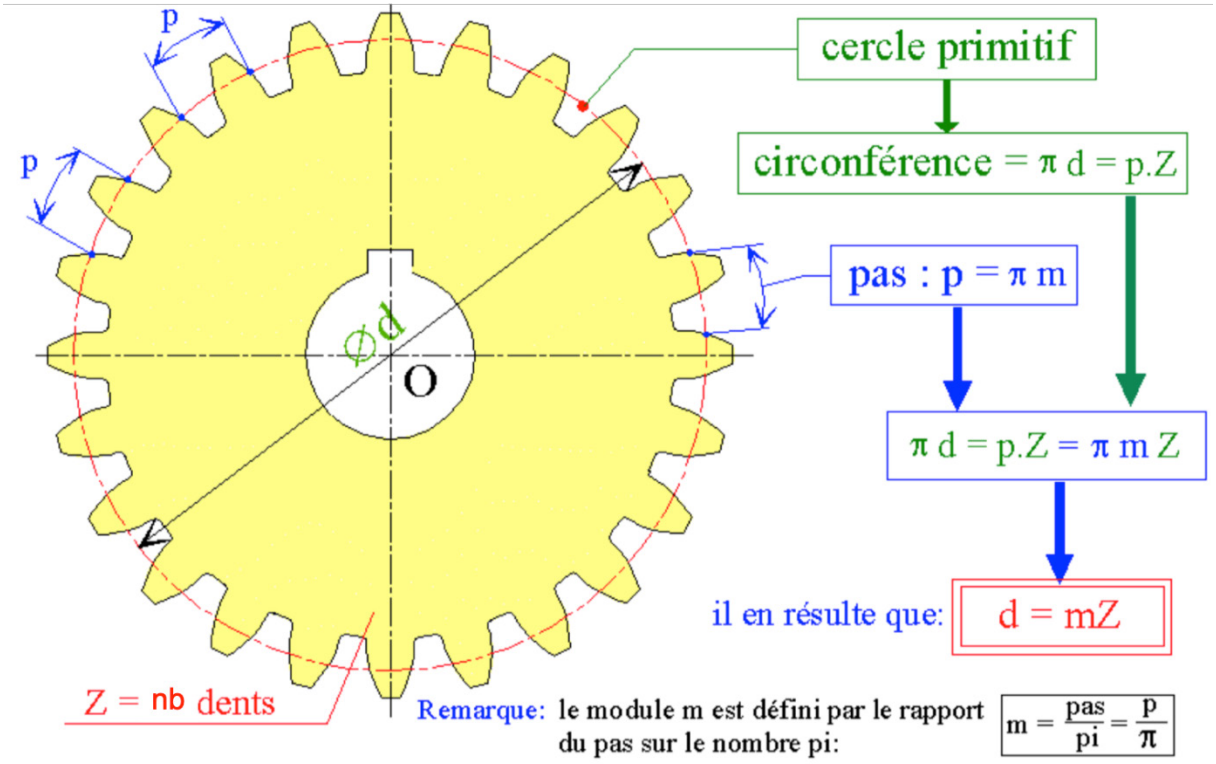

Rappel : caractéristiques de base pour un élément pignon ou roue

Schéma électrique servomoteur enveloppeuse

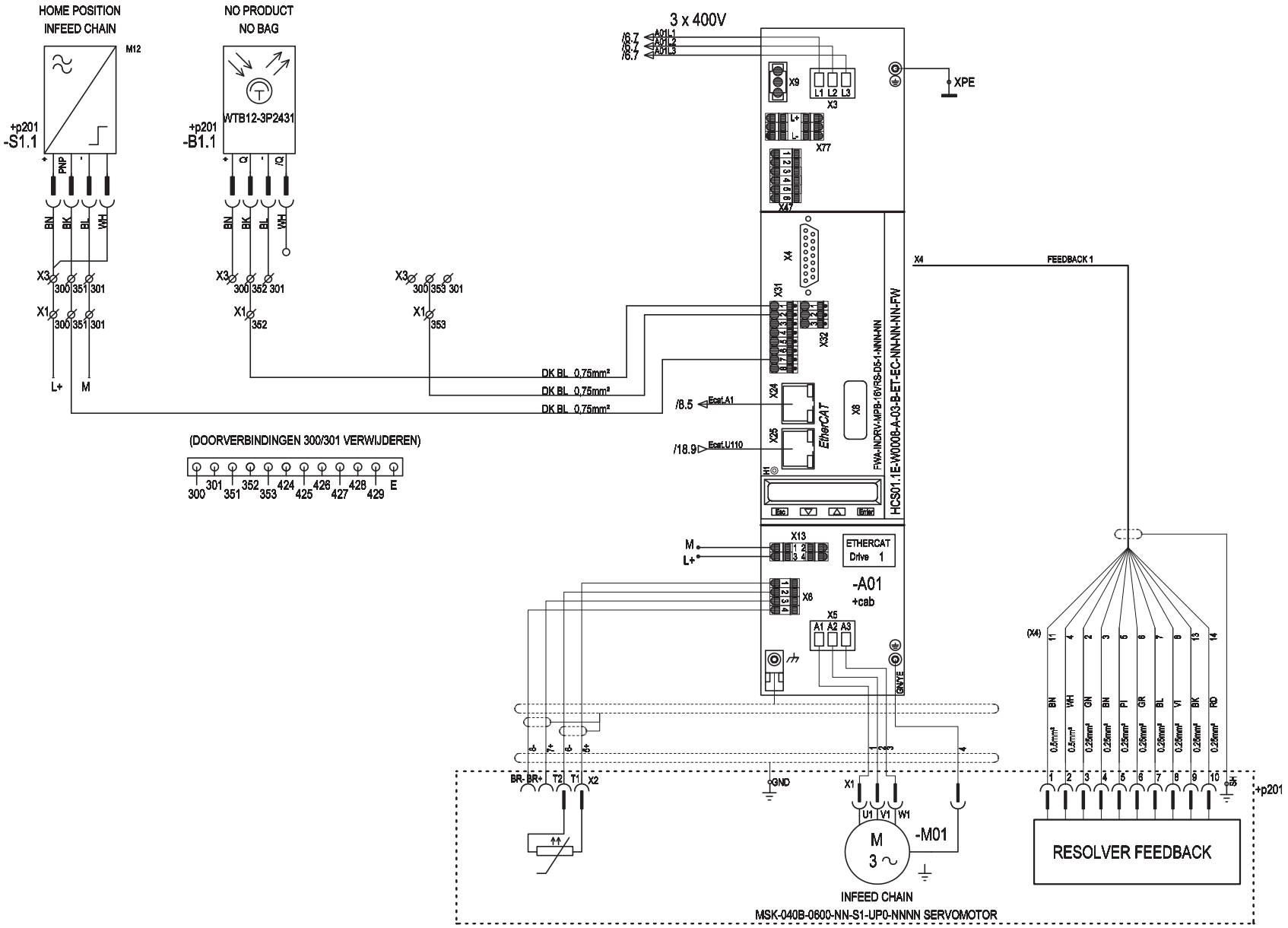

Tournez la page S.V.P.

Documentation servomoteur et réducteur chaîne à taquets

Rextroth drive system IntraDrive

Compact and powerful

- Maximum torques up to 631 Nm
- Maximum speeds up to 9,000 rpm
- Encoder systems for a wide and diverse range of applications
- High protection category IP65
- Choice of cooling systems

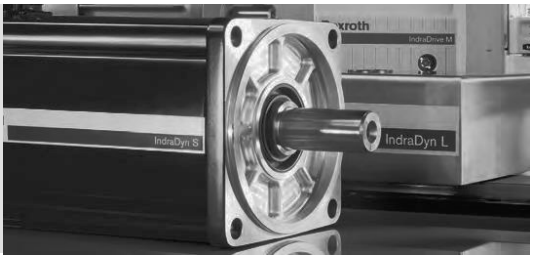

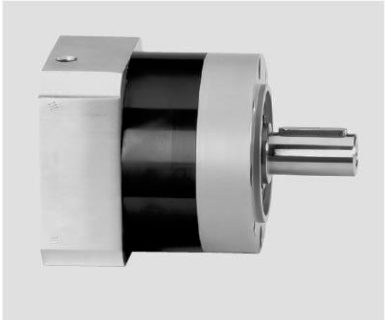

The simple step-by-step guide to ordering your MSK servo motor:

MSK 060C-0600-NN-S1-U G 0-N N NN

Motor
- Overall size (e.g. “060”)
- Overall length (e.g. “C”)
- Winding (e.g. “0600”)

Cooling system
- **NN** = Natural convection
  Blower can be fitted optionally from size 060
- **FN**[1] = Integrated liquid cooling system
- **SA** = Integrated blower (only MSK133)

Encoder
- **S1** = Single-turn encoder (Hiperface®), 128 signal periods
- **M1** = Multi-turn encoder (Hiperface®), 128 signal periods with 4,096 revolutions absolute
- **S2**[2] = Single-turn encoder (EnDat), 2,048 signal periods
- **M2**[2] = Multi-turn encoder (EnDat) 2,048 signal periods with 4,096 revolutions absolute
- **S3** = Single-turn encoder (Hiperface®), 16 signal periods
- **M3** = Multi-turn encoder (Hiperface®), 16 signal periods with 4,096 revolutions absolute

Shaft
- **G** = Plain shaft with shaft sealing ring
- **P** = Keyway conforming to DIN 6885-1 and shaft sealing ring

Other versions
- **N** = Standard
- **S**[1] = Ex-protected version conforming to Equipment Group II, Category 3, G and D

Shaft runout
- **N** = Standard, in conjunction with S1/M1 or S3/M3 encoder only
- **R** = Reduced, linear movement conforming to DIN 42955, in conjunction with S2 or M2 encoder only

Holding brake[1]
- **0** = Without holding brake
- **1** = With electr. released holding brake
- **2** = With heavy-duty holding brake
- **3** = With extra-heavy-duty holding brake

Gamme des réducteurs associés :

The simple step-by-step guide to ordering your GTE planetary gearboxes:

GTE 060-NN 1-003 A-NN03

Gears
- Size (e.g. “040”)

Gear range
- **1** = Single-stage
- **2** = Two-stage

Transmission ratio
- **003** = Single-stage 3:1
- **004** = Single-stage 4:1
- **005** = Single-stage 5:1
- **008** = Single-stage 8:1
- **010** = Single-stage 10:1
- **012** = Two-stage 12:1
- **020** = Two-stage 20:1
- **040** = Two-stage 40:1

Output shaft and backlash
- **A** = With keyway
- **B** = Plain shaft

[1] Combination only possible with single-stage gearboxes

Motor/gearbox combination

Motor		GTE040	GTE060	GTE080	GTE120	GTE160
MSK	030	–	NN02	NN02	–	–
	040	–	–	NN03	NN03	–
	043	–	–	NN03	NN03	–
	050	–	–	–	NN20	NN20
	060	–	–	–	NN21[1]	NN21
	061	–	–	–	NN05[1]	NN05
	070	–	–	–	–	NN16
	071	–	–	–	–	NN16
	075	–	–	–	–	NN16
	076	–	–	–	–	NN06
	100	–	–	–	–	NN09[1]
KSM	041	–	–	NN03	NN03	–
	061	–	–	–	NN05[1]	NN05
	071	–	–	–	–	NN16
	076	–	–	–	–	NN06
MSM	019A	NN45	–	–	–	–
	019B	NN45	–	–	–	–
	031B	–	NN42	–	–	–
	031C	–	–	NN43	–	–
	041B	–	–	NN44	NN44	–

IndraDyn S – technical data

Type	Maximum speed[1]	Continuous torque at standstill				Maximum torque	Continuous current at standstill				Maximum current
		60K	100K	Blower	L cooling		60K	100K	Blower	L cooling	
	n_{Max}	M_{0_60}	M_{0_100}	M_{0_S}[2]	M_{0_L}[2]	M_{Max}	I_{0_60}	I_{0_100}	I_{0_S}[2]	I_{0_L}[2]	I_{Max}
	rpm	Nm	Nm	Nm	Nm	Nm	A	A	A	A	A
MSK030B-0900-NN	9.000	0,4	0,45	–	–	1,8	1,5	1,7	–	–	6,8
MSK030C-0900-NN	9.000	0,8	0,9	–	–	4	1,5	1,7	–	–	6,8
MSK040B-0450-NN	6.000	1,7	1,9	–	–	5,1	1,5	1,7	–	–	6
MSK040B-0600-NN	7.500	1,7	1,9	–	–	5,1	2	2,2	–	–	8
MSK040C-0450-NN	6.000	2,7	3,1	–	–	8,1	2,4	3,1	–	–	9,6
MSK040C-0600-NN	7.500	2,7	3,1	–	–	8,1	3,1	4,7	–	–	12,4
MSK043C-0600-NN	7.500	2,7	3,1	–	–	12,5	3,6	4,3	–	–	18,5
MSK050B-0300-NN	4.300	3	3,4	–	–	9	1,8	2	–	–	7,2
MSK050B-0450-NN	6.000	3	3,4	–	–	9	2,8	3,2	–	–	11,2
MSK050B-0600-NN	6.000	3	3,4	–	–	9	3,7	4,2	–	–	14,8
MSK050C-0300-NN	4.700	5	5,5	–	–	15	3,1	3,4	–	–	12,4
MSK050C-0450-NN	6.000	5	5,5	–	–	15	4,7	5,2	–	–	18,8
MSK050C-0600-NN	6.000	5	5,5	–	–	15	6,2	6,8	–	–	24,8
MSK060B-0300-NN	4.800	5	5,5	–	–	15	3	3,3	–	–	12
MSK060B-0600-NN	6.000	5	5,5	–	–	15	6,1	6,7	–	–	24,4
MSK060C-0300-NN	4.900	8	8,8	12	–	24	4,8	5,3	7,2	–	19,2
MSK060C-0600-NN	6.000	8	8,8	12	–	24	9,5	10,5	14,3	–	38
MSK061B-0300-NN	4.200	3,5	3,9	–	–	14	1,9	2,1	–	–	8,6
MSK061C-0200-NN	3.100	8	9	12	–	32	3,2	3,6	4,8	–	14,4
MSK061C-0300-NN	4.200	8	9	12	–	32	4,3	4,8	6,5	–	19,4
MSK061C-0600-NN	6.000	8	9	12	–	32	7,7	8,7	11,6	–	34,7
MSK070C-0150-NN	2.500	13	14,5	19,5	–	33	4,1	4,6	6,2	–	12,6
MSK070C-0300-NN	5.500	13	14,5	19,5	–	33	8,2	9,2	12,3	–	25
MSK070C-0450-NN	6.000	13	14,5	19,5	–	33	12,3	13,7	18,5	–	36,9
MSK070D-0150-NN	2.700	17,5	20	26,3	–	52,5	6,2	7,1	9,3	–	24,8
MSK070D-0300-NN	4.900	17,5	20	26,3	–	52,5	11	12,6	16,5	–	33
MSK070D-0450-NN	6.000	17,5	20	26,3	–	52,5	16,6	22	24,9	–	49,8
MSK070E-0150-NN	2.200	23	25	34,5	–	70	6,4	7	9,6	–	25,6
MSK070E-0300-NN	5.300	23	25	34,5	–	65	15,4	16,7	23,1	–	49,3
MSK070E-0450-NN	6.000	23	25	34,5	–	60	19,3	21	29	–	57,9
MSK071C-0200-NN	3.500	12	14	18	22,8	44	5,2	6,1	7,8	9,9	23,4
MSK071C-0300-NN	5.000	12	14	18	22,8	44	7,3	8,5	11	13,9	32,9
MSK071C-0450-NN	5.800	12	14	18	22,8	44	8,9	10,4	13,4	16,9	40,1
MSK071D-0200-NN	3.200	17,5	20	26,3	33,3	66	7,3	8,6	11	13,9	32,8
MSK071D-0300-NN	3.800	17,5	20	26,3	33,3	66	9,1	10,7	13,5	17,2	40,5
MSK071D-0450-NN	6.000	17,5	20	26,3	33,3	66	15,4	17,6	23,1	30,3	69,3
MSK071E-0200-NN	3.400	23	28	34,5	43,7	84	10,1	12,6	15,2	19	45,5
MSK071E-0300-NN	4.200	23	28	34,5	43,7	84	12,5	15,2	18,8	24,9	56,3
MSK071E-0450-NN	6.000	23	28	34,5	43,7	84	20	24,4	30	38	90,1
MSK075C-0200-NN	4.100	12	12,5	18	–	44	6,3	7,3	9,5	–	28,4
MSK075C-0300-NN	5.000	12	12,5	18	–	44	8,4	8,8	12,6	–	37,8
MSK075C-0450-NN	6.000	12	12,5	18	–	44	12,6	13,1	18,9	–	56,7
MSK075D-0200-NN	3.800	17	18,5	25,5	–	64	8,3	9	12,5	–	37,4
MSK075D-0300-NN	4.800	17	18,5	25,5	–	66	11,7	12,7	17,6	–	52,7
MSK075D-0450-NN	6.000	17	18,5	25,5	–	64	16,5	18	24,8	–	74,3
MSK075E-0200-NN	3.850	21	23	31,5	–	88	10,2	11,2	15,3	–	45,9
MSK075E-0300-NN	5.200	21	23	31,5	39,9	88	14,2	15,6	21,3	27	63,9
MSK075E-0450-NN	6.000	21	23	31,5	39,9	88	18,6	20,4	27,9	35,3	83,7
MSK076C-0300-NN	4.700	12	13,5	18	–	43,5	7,2	8,1	10,8	–	32,4
MSK076C-0450-NN	5.000	12	13,5	18	–	43,5	12,2	13,7	18,3	–	54,9

All specifications relate to the basic version of the motor with encoder S1, without holding brake

[1] At 750 V DC bus voltage

[2] S = Fan cooled. / L = Liquid cooled

[3] Flange size 150 mm for MSK071 with liquid cooling system

Bosch Rexroth AG, 71511 EN/2013-11

LSA Control S.L. www.lsa-control.com comercial@lsa-control.com (+34) 960 62 43 01

Documentation codeur incrémental

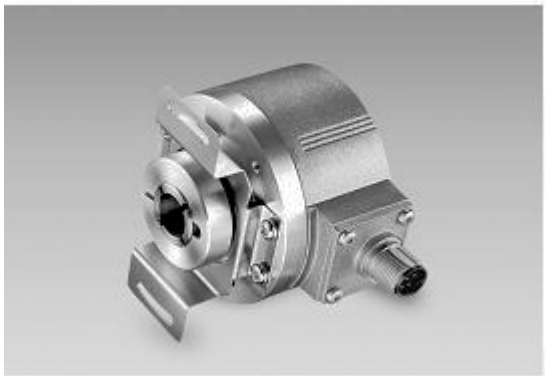

Baumer
Passion for Sensors

Caractéristiques techniques

Caractéristiques électriques

Alimentation	5 VDC ±5 % 8...30 VDC 4,75...30 VDC
Protection contre l'inversion de polarité	Oui
Protection court-circuit	Oui (HTL) Oui (TTL, max. 1 s et 1 signal)
Courant de service à vide	≤70 mA
Impulsions par tour	100 … 5000
Mode de déphasage	90 ° ±10°
Période	40…60 %
Signal de référence	Top zéro, largeur 90° ±10 %
Principe de détection	Optique
Fréquence de sortie	≤300 kHz (TTL) ≤160 kHz (HTL)
Signaux de sortie	A+, B+, R+, A-, B-, R-
Etage de sortie	TTL/RS422 HTL/Push-pull
Immunité	DIN EN 61000-6-2
Emission	DIN EN 61000-6-3
Certificat	UL 508 / CSA 22.2

Caractéristiques mécaniques

Taille (bride)	ø58 mm
Type d'axe	ø8...15 mm (axe creux non traversant) ø9,52 mm (non traversant) ø12,7 mm (non traversant)
Protection EN 60529	IP 65 (sans joint) IP 67 (avec joint)
Vitesse de rotation	≤6000 t/min (+20 °C, IP 67) ≤8000 t/min (+20 °C, IP 65)
Couple de démarrage	≤0,02 Nm (+20 °C, IP 65) ≤0,025 Nm (+20 °C, IP 67)
Matière	Boîtier: fonte d'aluminium Bride: aluminium
Température d'utilisation	-40...+85 °C
Humidité relative	90 % sans condensation
Résistance	DIN EN 60068-2-6 Vibrations 30 g, 10-2000 Hz DIN EN 60068-2-27 Choc 250 g, 6 ms
Raccordement	Embase mâle M12, 8 points Embase mâle M23, 12 points Câble
Poids	300 g

Affectation des bornes

Embase mâle M23, 12 points / Câble

Borne	Câble	Désignation
1	rose	B-
2	–	–
3	bleu	R+
4	rouge	R-
5	vert	A+
6	jaune	A-
7	–	–
8	gris	B+
9	–	–
10	blanc	0 V alimentation
11	–	–
12	brun	+U alimentation
Blindage: Relié au boîtier		
Câble: PVC, [4x2x0,14 mm²], rayon de courbure >32,5 mm, diamètre extérieur environ 6,4 mm		

Signaux de sortie

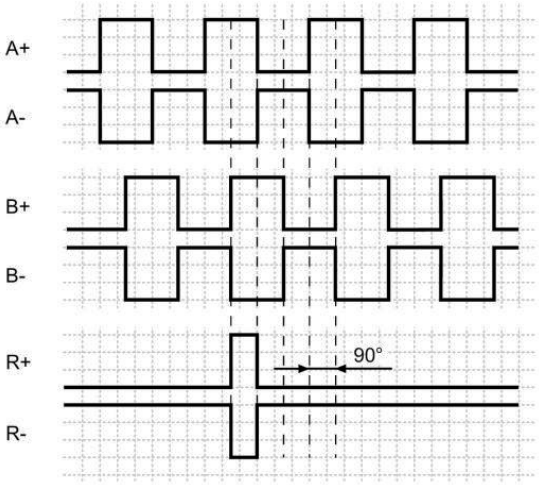

Pour une rotation en sens horaire et vue sur l'axe.

Le système de traitement n'utilise que les fronts montants des voies A et B.

Référence de commande												
	EIL580	-	B	#	##	.	#	##	#	.	######	.	A
Produit													
	EIL580												
Type d'axe													
Axe creux non traversant			B										
Bride (Axe creux traversant)													
Sans ressort anti-rotation				N									
Avec ressort, diamètre trous de fixation 63...94 mm, M4 position de montage 180°				M									
Avec ressort anti-rotation Ø63				T									
Pour pige anti-rotation, 3 mm, axiale/radiale				P									
Axe creux non traversant													
ø8 mm, bague de serrage coté bride					08								
ø3/8" (ø9,52 mm), bague de serrage coté bride					U3								
ø10 mm, bague de serrage coté bride					10								
ø12 mm, bague de serrage coté bride					12								
ø1/2" (ø12,7 mm), bague de serrage coté bride					U4								
ø14 mm, bague de serrage coté bride					14								
ø15 mm, bague de serrage coté bride					15								
Indice de protection													
IP 65							5						
IP 67							7						
Raccordement													
Câble radial, 1 m								R					
Câble radial, 2 m								L					
Embase M23 radiale, 12 points, mâle, CCW								F					
Embase M12 radiale, 8 points, mâle, CCW								B					
Câble axial, 1 m								T					
Câble axial, 2 m								U					
Embase M23 axiale, 12 points, mâle, CCW								D					
Embase M12 axiale, 8 points, mâle, CCW								A					
Câble tangentiel, 1 m								P					
Câble tangentiel, 2 m								Q					
Alimentation / Sorties													
5 VDC, TTL/RS422, 6 canaux									E				
8...30 VDC, TTL/RS422, 6 canaux (Vout=5V)									H				
8...30 VDC, HTL/totem póle, 6 canaux									N				
4,75...30 VDC, HTL/totem póle, 6 canaux (Vout=Vin)									Q				

Référence de commande												
	EIL580	-	B	#	##	.	#	##	#	.	######	.	A
Impulsions par tour													
100											100		
120											120		
150											150		
200											200		
250											250		
256											256		
300											300		
360											360		
400											400		
440											440		
500											500		
512											512		
600											600		
720											720		
800											800		
900											900		
1000											1000		
1024											1024		
1200											1200		
1250											1250		
1440											1440		
1500											1500		
1800											1800		
2000											2000		
2048											2048		
2500											2500		
3000											3000		
3600											3600		
4000											4000		
4096											4096		
5000											5000		
Température d'utilisation													
-40...+85 °C													A

Tournez la page S.V.P.

Schémas élec asservissement ramassage-enveloppeuse

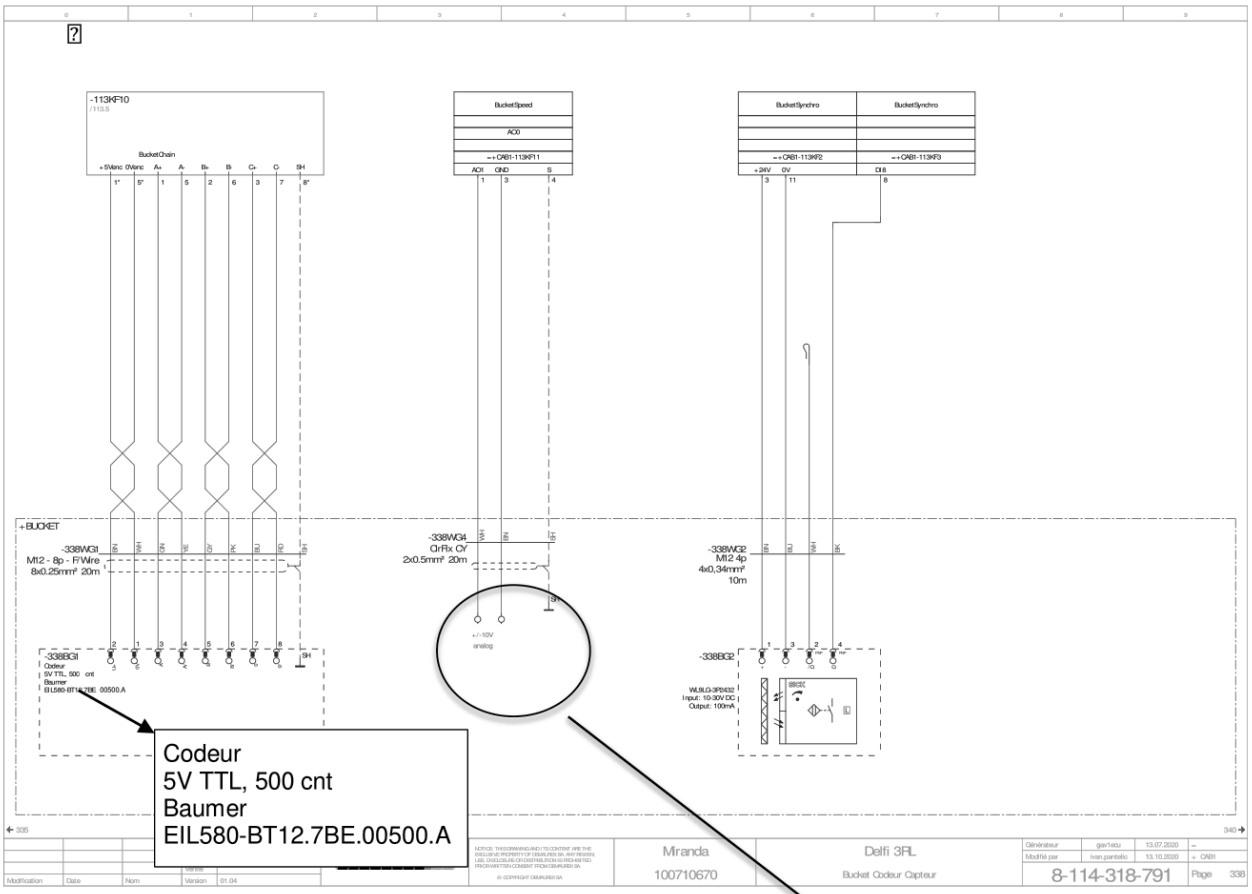

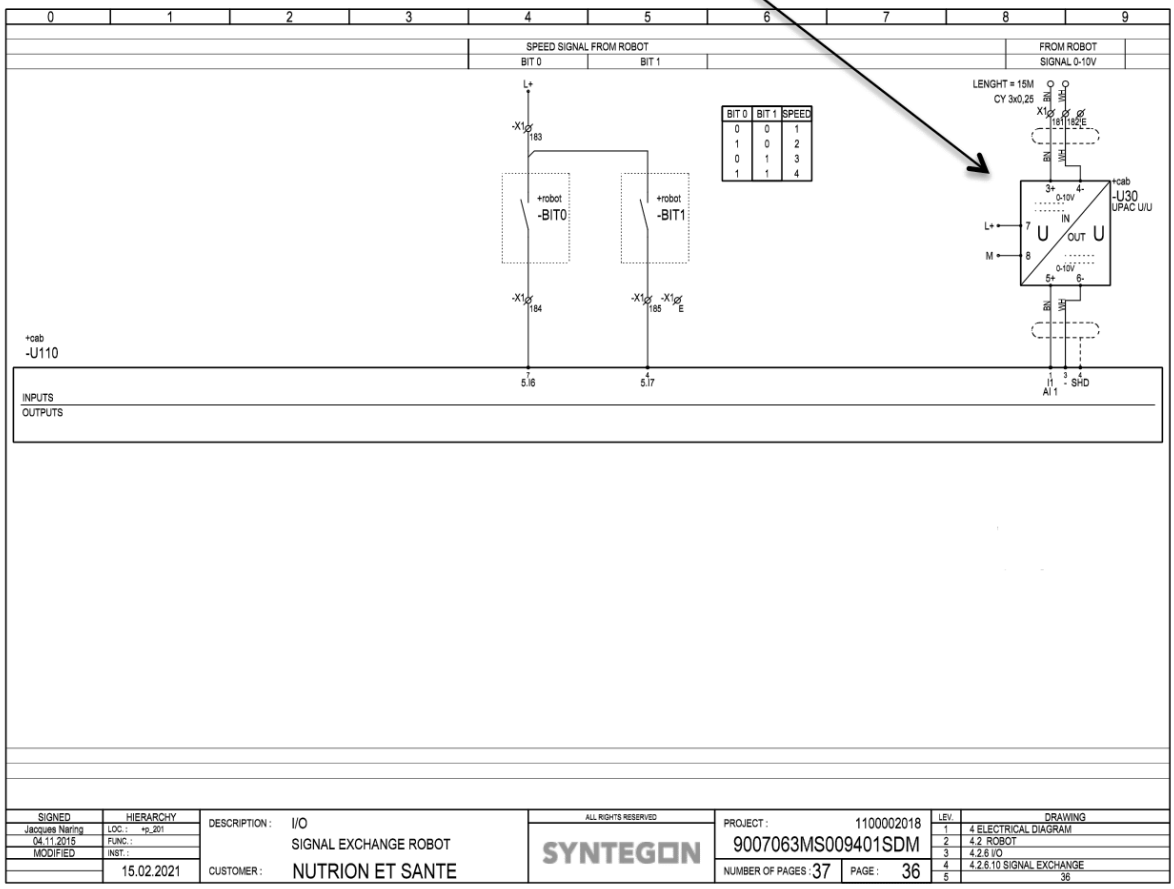

Fiche technique UPAC U30 : Marque Weidmuller – Réf 8560750000

3.3 Réglages

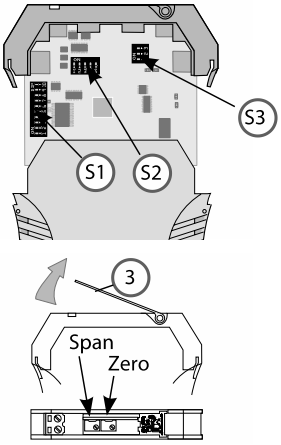

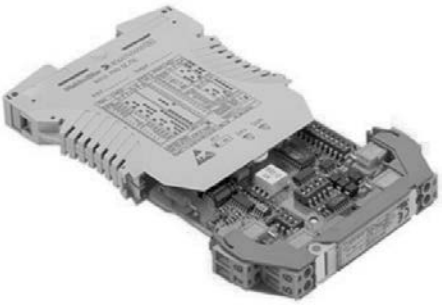

Régler des plages d'entrée et de sortie, de l'offset (décalage) et de la largeur de bande avec les commutateurs DIP S1, S2 et S3 suivant les tableaux ci-après.
Si un réglage variable du gain ou de l'offset est choisi, réglage supplémentaire par les potentiomètres Span (gain) et Zero (offset) accessibles en face avant sous le volet (3).

Attention!
Le réglage fin avec les potentiomètres situés en face avant doit être effectué uniquement avec un tournevis correctement isolé contre la tension appliquée en entrée!

Entrée	S1				S2				Bornes	
Plage d'entrée	1	2	3	4	1	2	3	4	+	-
0 ... ± 60 mV								ON	2	4
0 ... ± 100 mV	ON							ON	2	4
0 ... ± 150 mV		ON						ON	2	4
0 ... ± 300 mV	ON	ON						ON	2	4
0 ... ± 500 mV			ON					ON	2	4
0 ... ± 1 V	ON		ON			ON		ON	3	4
0 ... ± 5 V		ON	ON			ON		ON	3	4
0 ... ± 10 V	ON	ON	ON			ON		ON	3	4
0 ... ± 100 V				ON			ON	ON	3	4
0 ... ± 0,3 mA	ON			ON	ON			ON	2	4
0 ... ± 1 mA		ON		ON	ON			ON	2	4
0 ... ± 5 mA	ON	ON		ON	ON			ON	2	4
0 ... ± 10 mA			ON	ON	ON			ON	1	4
0 ... ± 20 mA	ON		ON	ON	ON			ON	1	4
0 ... ± 50 mA		ON	ON	ON	ON			ON	1	4
4 ... 20 mA*	ON	ON	ON	ON	ON			ON	1	4

Commutateur S2	4
Plages calibrées	ON
Pot. Span: 0.33...3.30 x valeur finale de la plage	

Sortie			S1			S3	
Plage de sortie	Intervalle de sortie	Valeur finale	5	6	7	1	2
0 ... ± 10 V	10 V	10 V				ON	ON
2 ... 10 V	8 V	10 V	ON			ON	ON
0 ... ± 5 V	5 V	5 V		ON		ON	ON
1 ... 5 V	4 V	5 V	ON	ON		ON	ON
0 ... ± 20 mA	20 mA	20 mA			ON		
4 ... 20 mA	16 mA	20 mA	ON		ON		

Offset (en % de l'intervalle de sortie)	S1			S2
	8	9	10	5
0 %				ON
-100 %	ON			ON
-50 %		ON		ON
+50 %	ON	ON		ON
+100 %			ON	ON
Pot. Zero: plus ± 25 %				

Commutateur S3	3
Largeur de bande 10 kHz	
Largeur de bande 10 Hz	ON

La plage sélectionnée peut être indiquée sur la plaque de type et la plaque frontale.
Réglage usine : 0 ... ±10 V / 0 ... ±10 V, offset 0 %, largeur de bande 10 kHz

Tournez la page S.V.P.

Schéma pneumatique d'un bras du robot Delfi

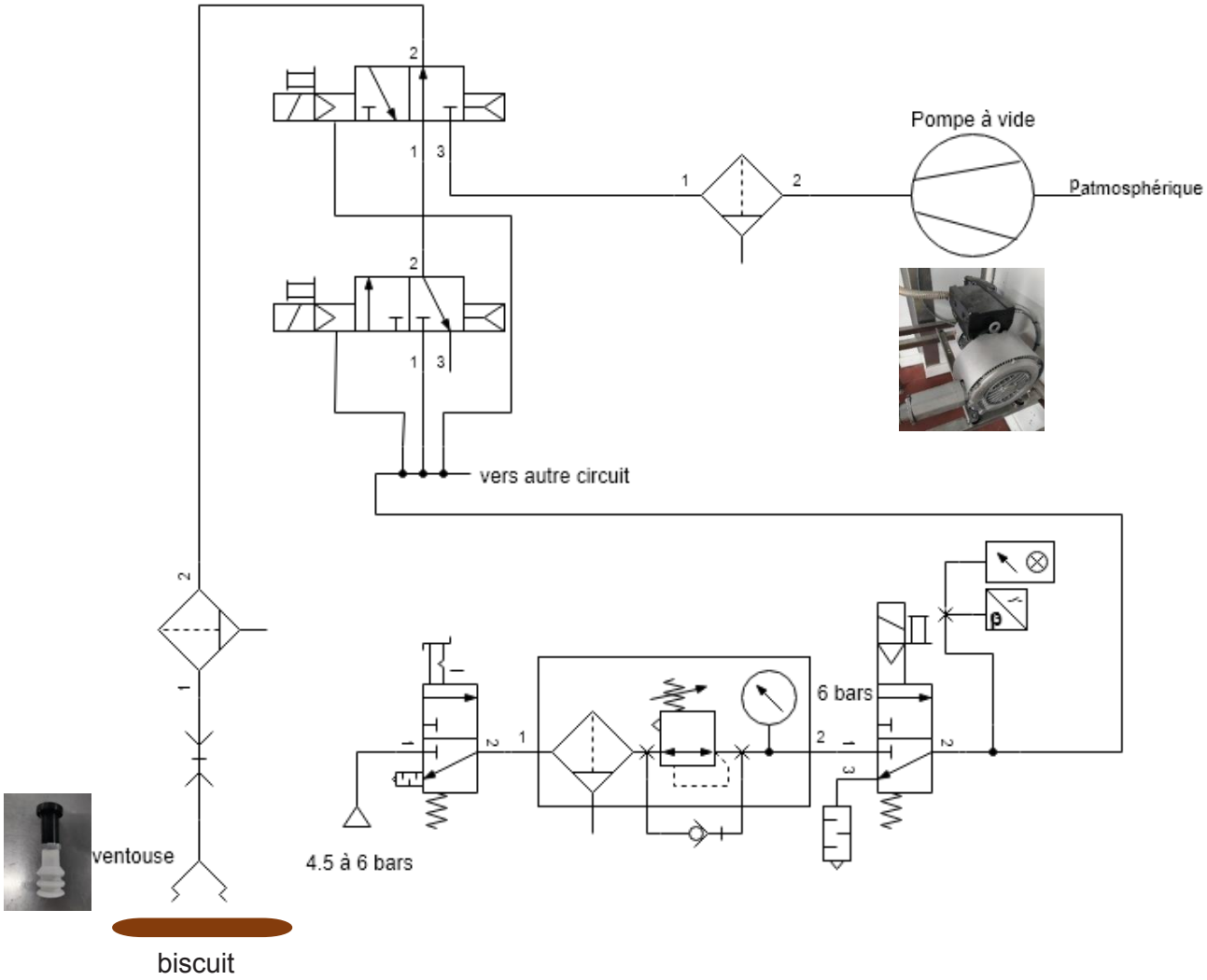

Signification des rappels :

	Symbole
par ressort mécanique	
par ressort pneumatique	

Force d’aspiration pour les objets dynamiques (Extrait du vide Festo)

Lors de déplacements d’objets par les ventouses il est nécessaire de tenir compte des forces d’accélération et de décélération qui peuvent intervenir.

Une force d’accélération verticale peut survenir (Figure du haut ou milieu) ou une force d’accélération horizontale (Figure du bas).

Il est également important de faire la différence entre une force qui agit d'aplomb sur une surface de ventouse (Figure du haut) ou une force qui agit en parallèle sur la surface de la ventouse (Figure milieu ou du bas).

Si la force agit en parallèle sur la surface, il faut tenir compte du coefficient de frottement.

En fonction de l'application, on peut calculer la force à laquelle la ventouse sera soumise à l'aide de l'une des trois formules reprises dans les figures.

- F_H = la force de maintien théorique à la ventouse (N)
- m = la masse de l'objet (kg)
- g = l'accélération de la pesanteur (m/s^2)
- a = l'accélération de l'objet (m/s^2)
- μ = le coefficient de frottement
- S = facteur de sécurité, minimum 1,5 pour des matériaux non poreux. Pour des matériaux poreux, le facteur 2 ou plus élevé est à conseiller.

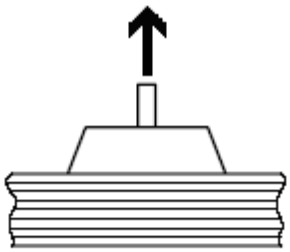

Lors d’une accélération de force verticale d’aplomb sur la surface de la ventouse.

$$F_H = m \times (g + a) \times S$$

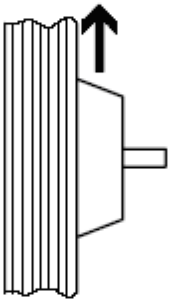

Lors d’une accélération de force verticale en parallèle sur la surface de la ventouse.

$$F_H = (m/\mu) \times (g + a) \times S$$

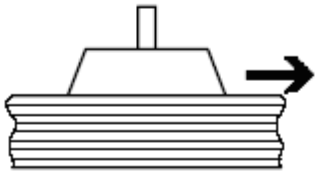

Lors d’une accélération de force horizontale en parallèle sur la surface de la ventouse.

$$F_H = m \times (g + a/\mu) \times S$$

Test de prise des biscuits avec simple ventouse

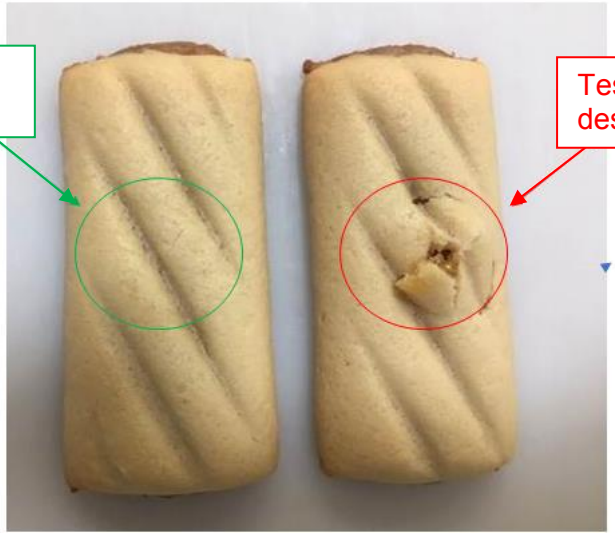

Documentation distributeur Mac 52

Fonction	Raccordements	Débit	Montage individuel	Séries
3/2 NO-NC, 2/2 NO-NC	**G1/8" - G1/4"**	**1500 Nl/min**	En ligne	

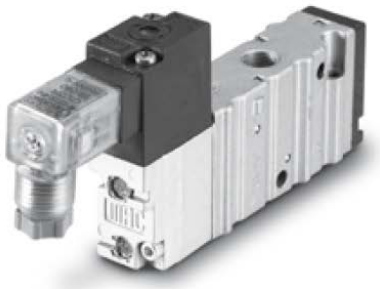

SPÉCIFICITÉS

1. Le pilote 4 voies distribue l'air de pilotage alternativement aux deux extrémités du tiroir.
2. Ressort de rappel disponible.
3. Tiroir équilibré, permettant un comportement indépendant de la pression d'utilisation.
4. Course réduite, débit important.
5. Friction minimale, tiroir vulcanisé à coefficient de frottement rodé et poli.
6. Pilote à clapet équilibré, débit élevé, et temps de réponse courts et constants.
7. Tiroir à action auto-nettoyante
8. Durée de vie prolongée.

Séries: 33 34 36 32 37 38 **52**

CARACTÉRISTIQUES TECHNIQUES			
Fluide :	Air comprimé, vide, gaz inertes		
Gamme de pression :	Pilotage interne : 1,3 à 8 bar Pilotage externe :Vide à 8 bar		
Lubrification :	Avec ou sans (lubrifiant à point d'aniline compris entre 80°C et 100°C)		
Filtration :	40 µ		
Température :	-18°C à +50°C		
Diamètre de passage :	7,3 mm		
Débit (à 6 bar, ΔP=1bar) :	G1/8" : 1200 Nl/min (Cv 1,2) – G1/4" : 1500 Nl/min (Cv 1,5)		
Bobine :	Enrobée d'époxy – Durée d'enclenchement 100% – 100% ED (specify mod 0449)		
Tension d'alimentation :	-15% à +10%		
Protection :	IP54 (pilote GM) – IP64 (pilote DM) (connecteur électrique)		
Puissance absorbée :	Appel : 10,9 VA = 1,8 à 12,7 W	Maintien : 7,7 VA	
Temps de réponse :	24V=/5,4W 110V~/50Hz	Excitation : 7,3 ms Excitation : 8-12 ms	Désexcitation : 5,3 ms Désexcitation : 7-11 ms

Ajustement des paramètres de production

Le réglage des paramètres de production peut être réalisé pendant la production lorsque la prise et pose des robots ne sont pas optimales. Il concerne les trajectoires pendant lesquelles les robots se déplacent avec un produit.

DANGER : Ce « Fine tuning » pendant la production comporte des risques. Si les paramètres de prise/pose sont trop modifiés, le robot peut buter sur des parties mécaniques, ce qui peut provoquer son démantèlement et une erreur fatale, évitez des dégâts ! Ne modifiez les valeurs que par petit pas.

Pour le réglage des paramètres de production suivez les étapes suivantes :

• Une fois la zone choisie, les paramètres les plus couramment réglés sont les suivants :

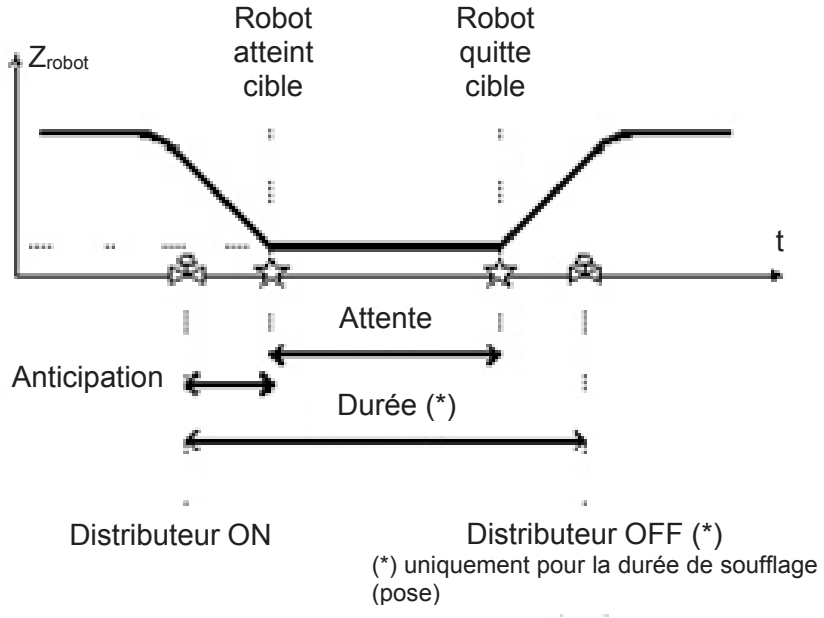

• [Anticipation] : Valeur en [ms] où l'électrovanne est activée avant l'arrivée du robot sur sa cible. Elle est nécessaire, due à l'inertie de l'air au moment d'établir une dépression ou une surpression. La fourchette type de valeurs est de 20 à 50 ms.

• [Duration] (Durée) : (que pour OUT) : durée d'activation de l'électrovanne de soufflage ; ceci n'a d'effet que pour le mouvement de pose, il indique quand le soufflage doit être arrêté. La fourchette type de valeurs est de 20 à 100 ms. La durée du soufflage commence au déclenchement de la vanne vacuum.

• [Waiting] (Attente) : délai pendant lequel le robot reste sur sa cible avant de remonter (la référence est le temps d'arrivée du robot sur sa cible). La fourchette type de valeurs est de 0 à 100 ms.

• [Offset Z] : Correction en mm de la position du robot sur la cible sur l'axe Z du robot ; avec une valeur négative, le robot descend plus bas. Avec une valeur positive, le robot s'arrête avant le point programmé dans les paramètres de production.

• Après avoir saisi la nouvelle valeur, validez ou annulez ; en validant, les nouvelles valeurs sont immédiatement appliquées.

Modèle CMEN v3

Nom de famille :
(Suivi, s'il y a lieu, du nom d'usage)

Prénom(s) :

Numéro Candidat :

Né(e) le : / /

Cadre réservé aux candidats de concours de recrutement et examens professionnels

Concours : ..... **Option / Section :** ..... **N° d'inscription :**

Cocher une seule case parmi les six types de concours suivants :

☐ externe ☐ 3e externe ☐ externe spécial ☐ interne ou 1er interne ☐ 2nd interne ☐ 2nd interne spécial

Cocher public OU privé UNIQUEMENT pour les concours enseignants : ☐ public ☐ privé

Examen professionnel pour l'avancement au grade de : .....

Cadre réservé aux candidats d'examens et du concours général

Examen : ..... **Série / Spécialité :** .....

Epreuve - Matière : ..... **Session :** .....

EFE GMM 1

DR1 - DR2

Tous les documents réponses sont à rendre, même non complétés.

NE RIEN ECRIRE DANS CE CADRE

DR1 - Document Réponse 1

Q1.1.1 à **Q1.1.5**

	2017	**2018**	**2019**
Temps théorique de fonctionnement (heures)			
Temps réel de fonctionnement (heures) – Taux de charge de 50%			
Cadence (barres céréales /minutes)	220	210	200
Quantité théorique de barres de céréales	41 184 000		
Quantité réelle de barres de céréales (TRS 60%)	24 710 400		
Dépense de fonctionnement (€) (Main d'œuvre de production + énergie)	400 000	400 000	400 000
Dépense de maintenance (€)	2 274,15		
Prix revente du système (€)	8 000	7 500	7 000
Cmf (€)	0,01717		

Q1.1.6

DR2 – Document Réponse 2

Q2.1.1

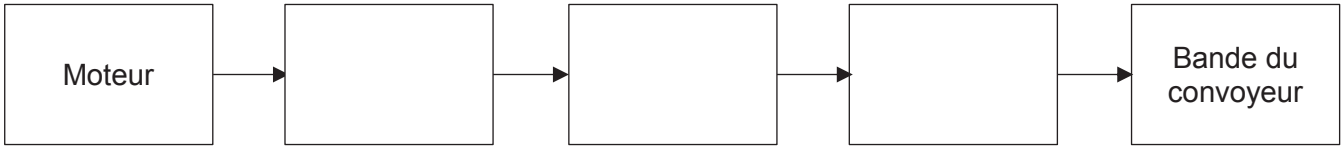

Q2.1.2

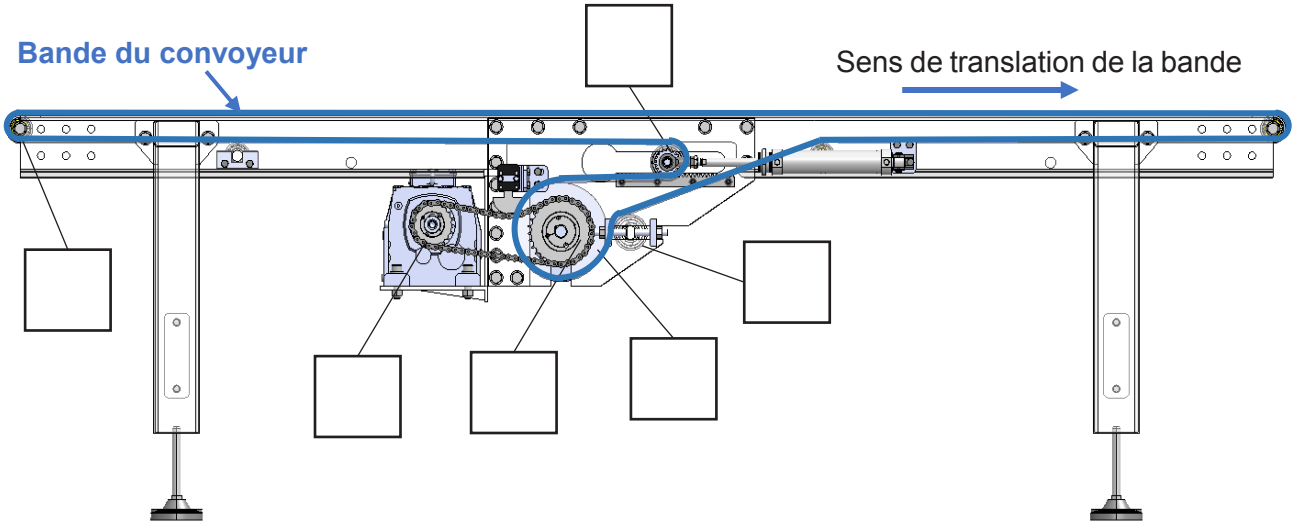

Q2.1.3

Liaison entre rouleau d'entrainement et bâti	Liaison entre axe motoréducteur et bâti
Nom de la liaison :	Nom de la liaison :

	Translation	Rotation
x		
y		
z		

	Translation	Rotation
x		
y		
z		

Modèle CMEN v3

Nom de famille :
(Suivi, s'il y a lieu, du nom d'usage)

Prénom(s) :

Numéro Candidat :

Né(e) le : / /

Cadre réservé aux candidats de concours de recrutement et examens professionnels

Concours : ..... **Option / Section :** ..... **N° d'inscription :**

Cocher une seule case parmi les six types de concours suivants :

☐ externe ☐ 3e externe ☐ externe spécial ☐ interne ou 1er interne ☐ 2nd interne ☐ 2nd interne spécial

Cocher public OU privé UNIQUEMENT pour les concours enseignants : ☐ public ☐ privé

Examen professionnel pour l'avancement au grade de : .....

Cadre réservé aux candidats d'examens et du concours général

Examen : ..... **Série / Spécialité :** .....

Epreuve - Matière : ..... **Session :** .....

EFE GMM 1

DR3 - DR4

Tous les documents réponses sont à rendre, même non complétés.

NE RIEN ECRIRE DANS CE CADRE

DR3 - Document Réponse 3

Q2.1.4

Vue de face

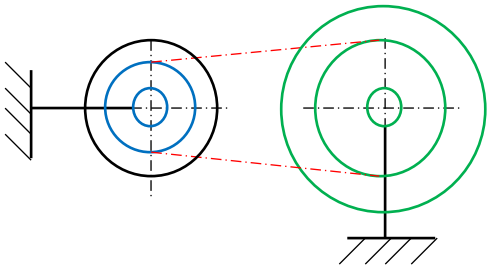

Vue de dessus

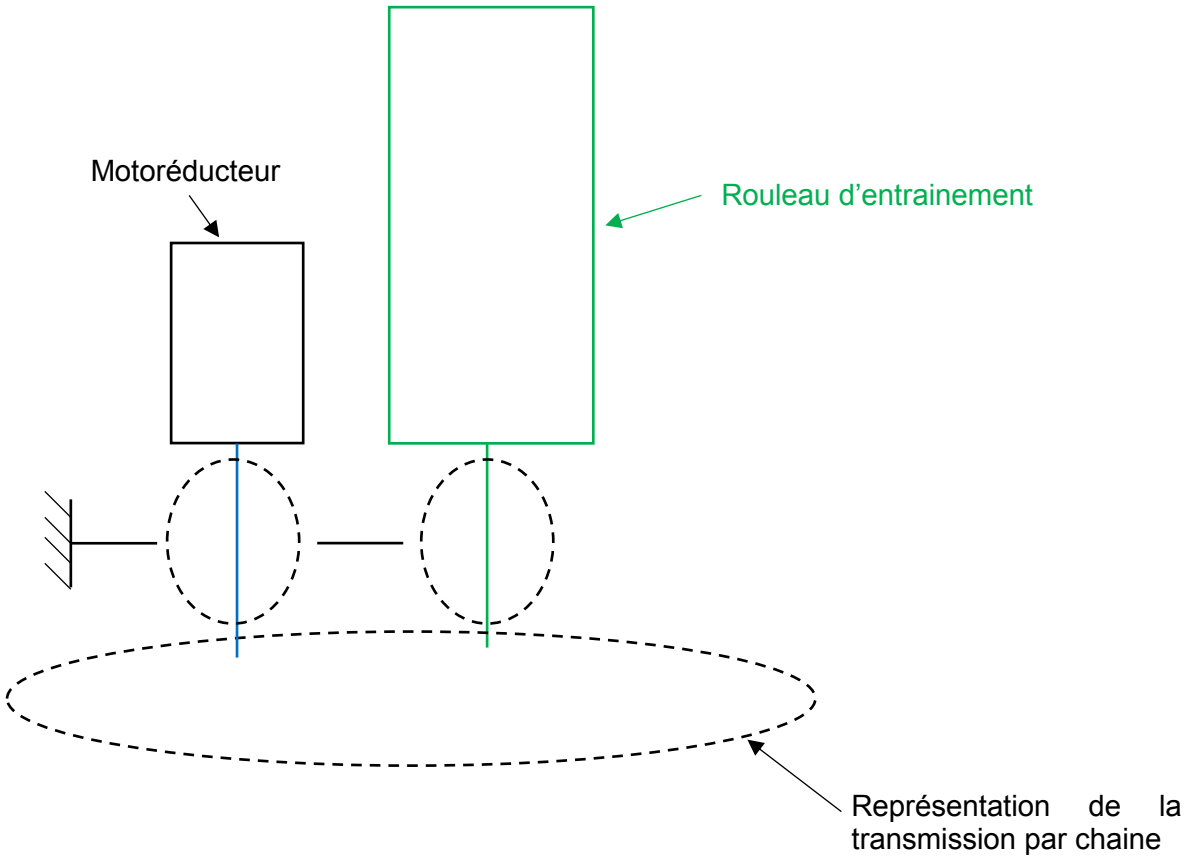

DR4 - Document Réponse 4

Q2.2.7

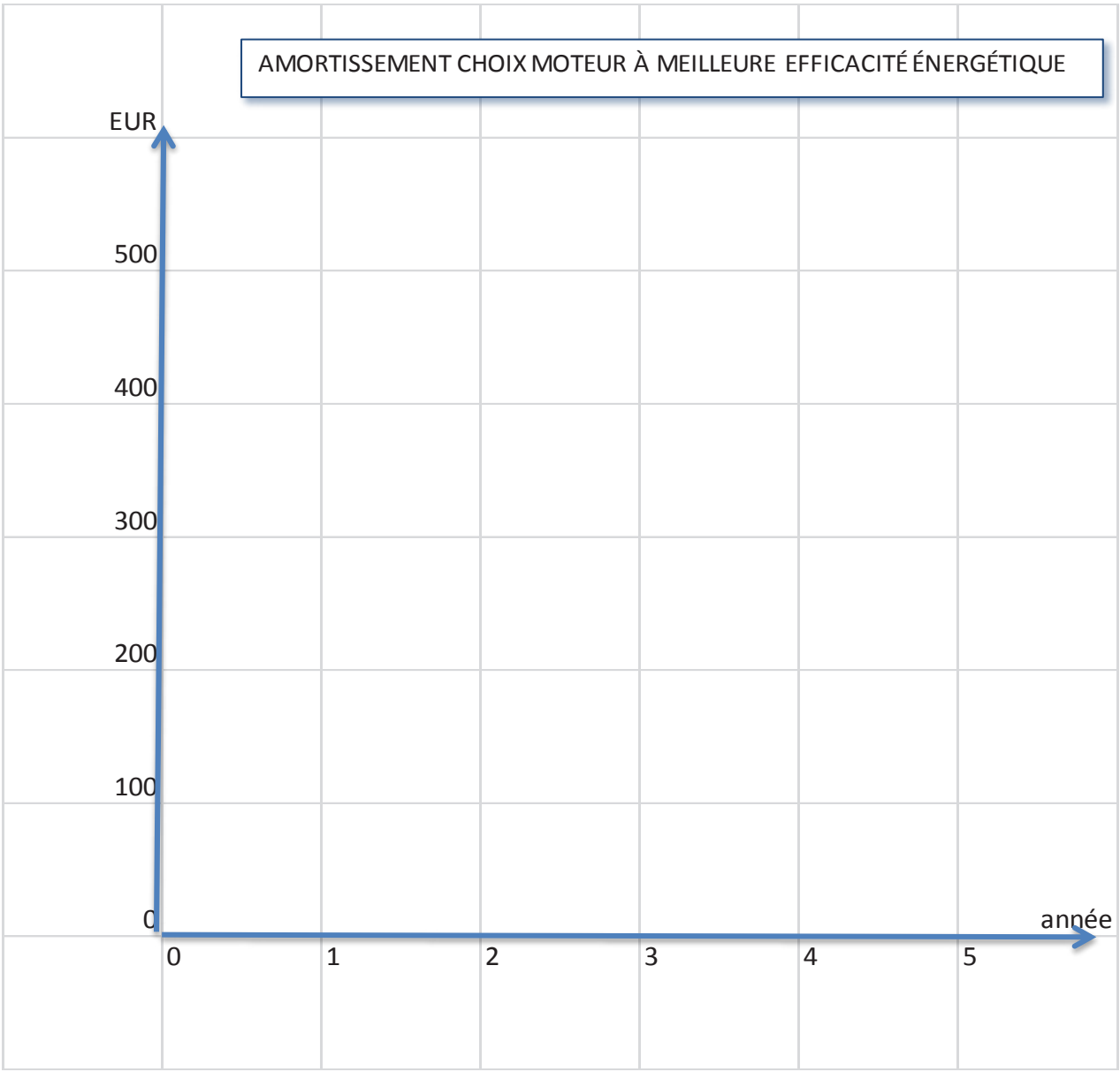

Modèle CMEN v3

Nom de famille :
(Suivi, s'il y a lieu, du nom d'usage)

Prénom(s) :

Numéro Candidat :

Né(e) le : / /

Cadre réservé aux candidats de concours de recrutement et examens professionnels

Concours : ..... **Option / Section :** ..... **N° d'inscription :**

Cocher une seule case parmi les six types de concours suivants :

☐ externe ☐ 3e externe ☐ externe spécial ☐ interne ou 1er interne ☐ 2nd interne ☐ 2nd interne spécial

Cocher public OU privé UNIQUEMENT pour les concours enseignants : ☐ public ☐ privé

Examen professionnel pour l'avancement au grade de : .....

Cadre réservé aux candidats d'examens et du concours général

Examen : ..... **Série / Spécialité :** .....

Epreuve - Matière : ..... **Session :** .....

EFE GMM 1

DR5 - DR6

Tous les documents réponses sont à rendre, même non complétés.

NE RIEN ECRIRE DANS CE CADRE

DR5 - Document Réponse 5

Q2.3.3

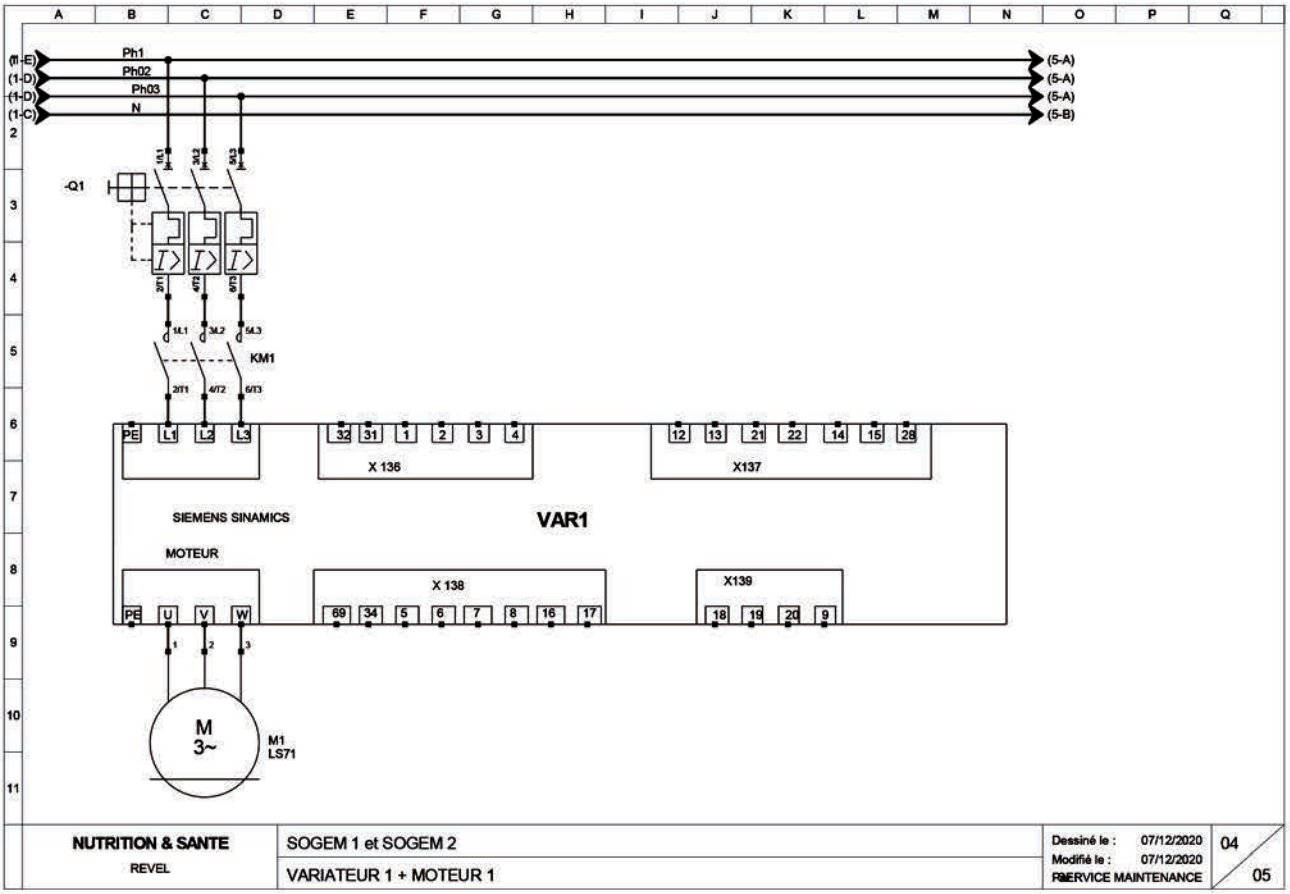

Q2.3.4

EUR/USA	P100	KW 50HZ CEI
MOT VOLT	P304	
MOT CURR	P305	
MOT POW	P307	
MOT RPM	P311	
MOT ID	P1900	0 Bloqué
Mac PAr	P15	12 E/S standard avec consigne analogique
MIN RPM	P108O	0
RAMP UP	P1120	1.0 s
RAMP DWN	P1121	1.0 s
FINISH		YES

DR6 - Document réponse 6

3.1 Etude de l'asservissement

Q3.1.10

Signal A +	Montant	Descendant
Signal B +	☐ = 1 ☐ = 0	☐ = 1 ☐ = 0

3.2 Etude de la régulation

Q3.2.3

S1

1	2	3	4	5	6	7	8	9	10

S2

1	2	3	4	5

S3

1	2	3

Modèle CMEN v3

Nom de famille :
(Suivi, s'il y a lieu, du nom d'usage)

Prénom(s) :

Numéro Candidat :

Né(e) le : / /

Cadre réservé aux candidats de concours de recrutement et examens professionnels

Concours : ..... **Option / Section :** ..... **N° d'inscription :**

Cocher une seule case parmi les six types de concours suivants :

☐ externe ☐ 3e externe ☐ externe spécial ☐ interne ou 1er interne ☐ 2nd interne ☐ 2nd interne spécial

Cocher public OU privé UNIQUEMENT pour les concours enseignants : ☐ public ☐ privé

Examen professionnel pour l'avancement au grade de : .....

Cadre réservé aux candidats d'examens et du concours général

Examen : ..... **Série / Spécialité :** .....

Epreuve - Matière : ..... **Session :** .....

EFE GMM 1

DR7 - DR8

Tous les documents réponses sont à rendre, même non complétés.

NE RIEN ECRIRE DANS CE CADRE

DR7 – Document Réponse 7

Q4.1.1

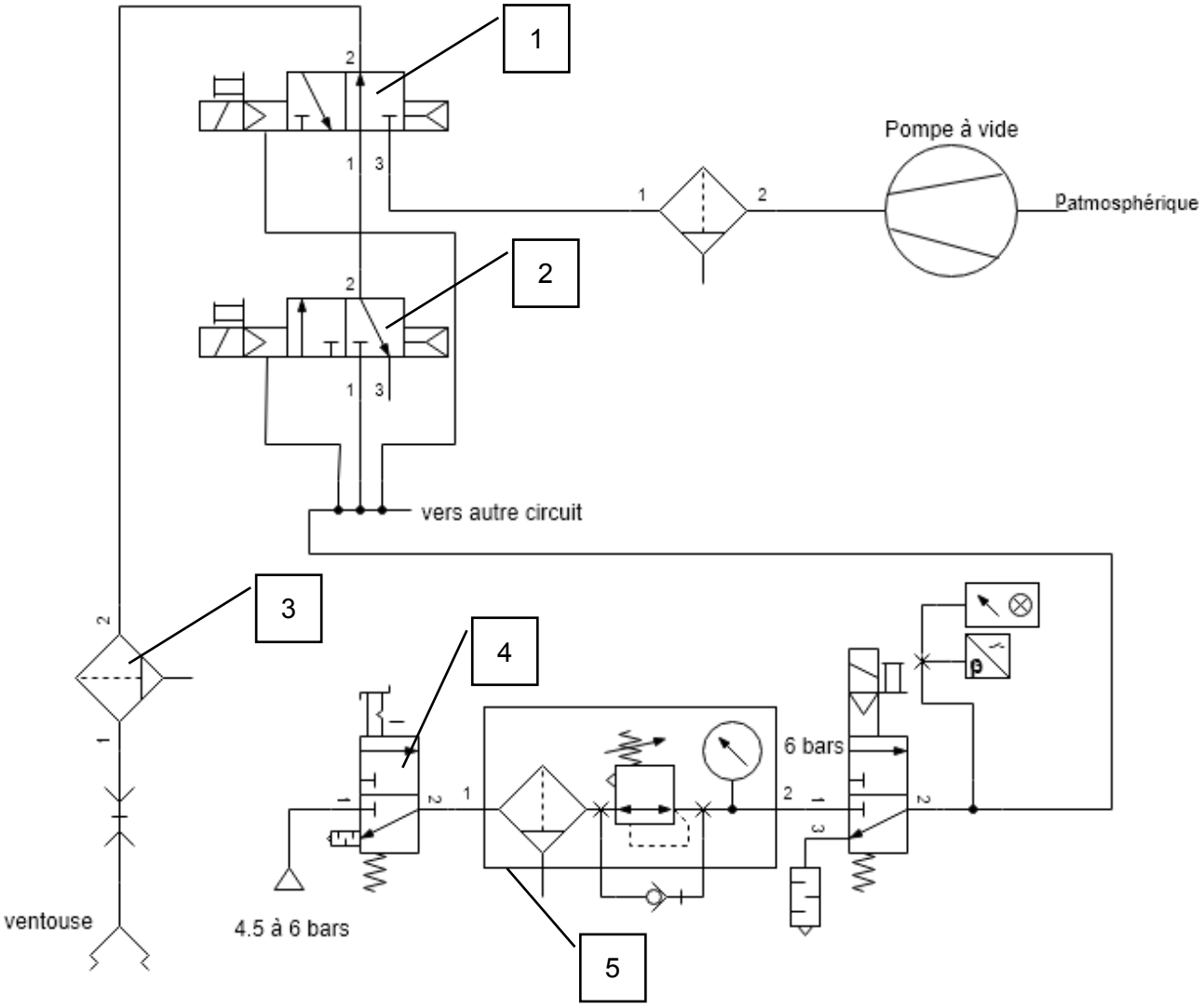

Numéro	Nom du composant	Fonction du composant
1		
2		
3		
4		
5		

DR8 - Document Réponse 8

Q4.1.2

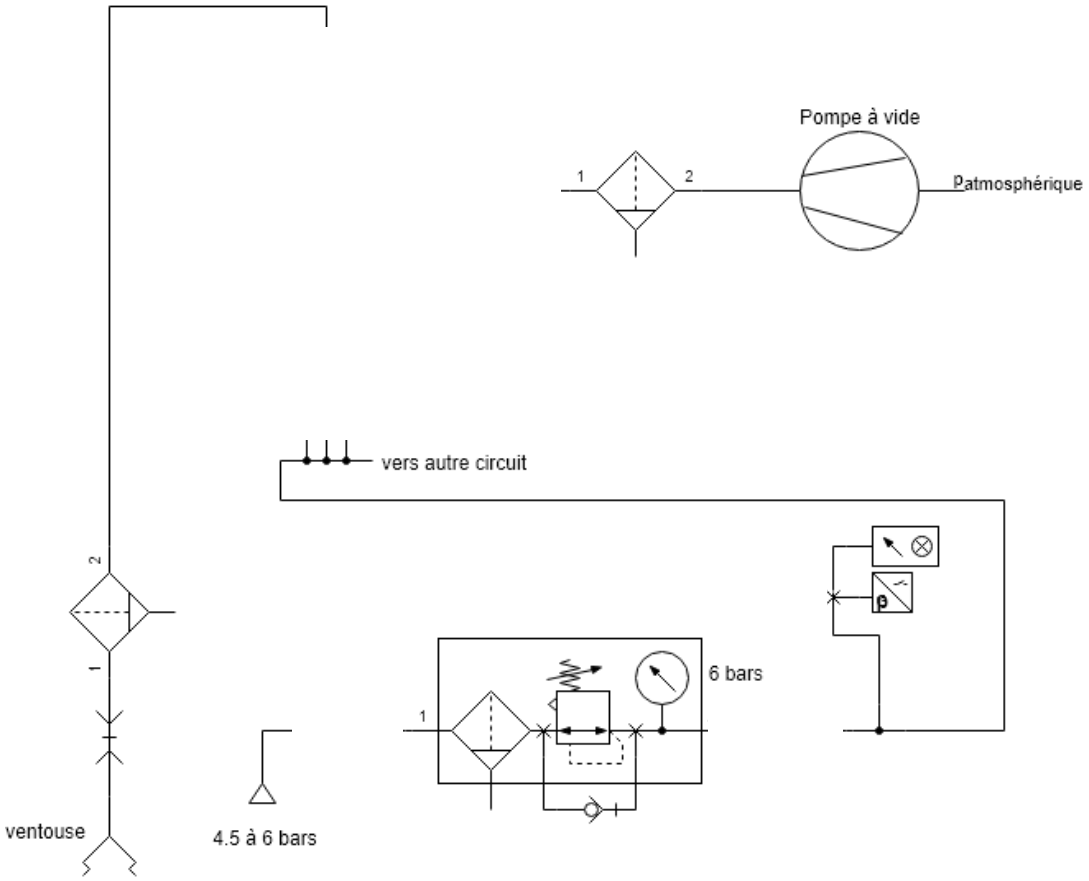

Q4.1.3

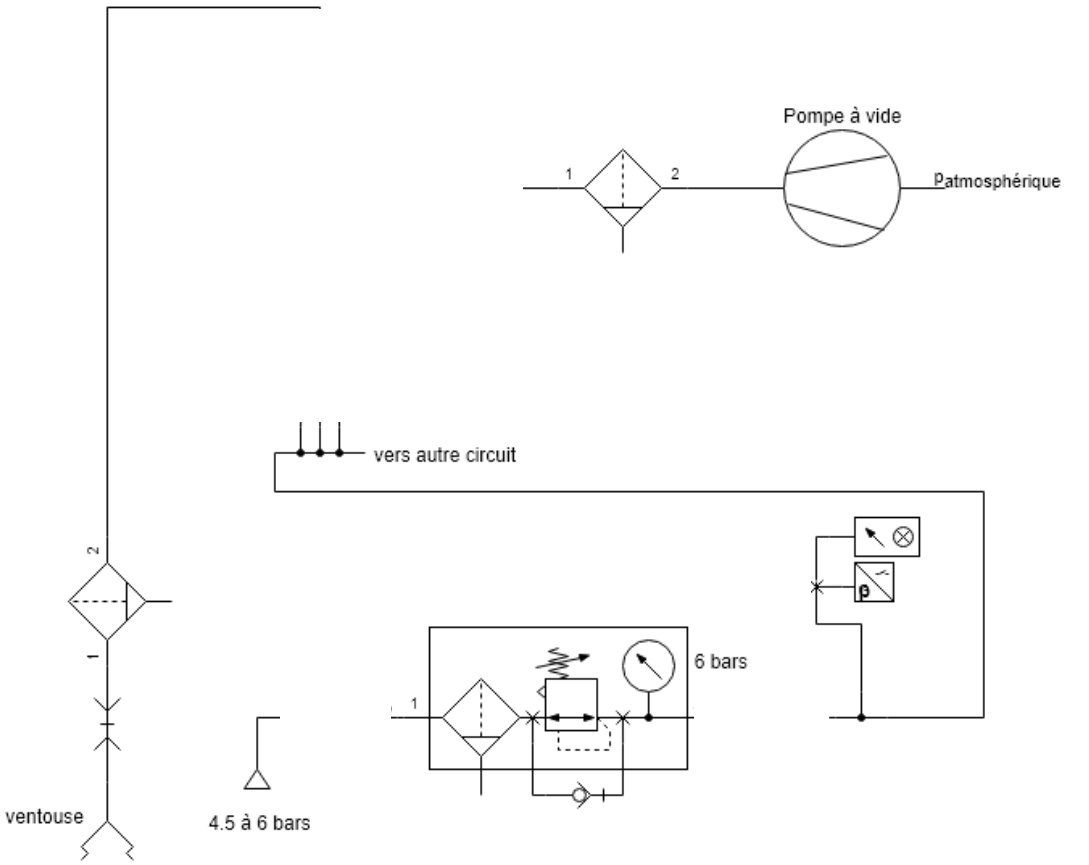

Modèle CMEN v3

Nom de famille :
(Suivi, s'il y a lieu, du nom d'usage)

Prénom(s) :

Numéro Candidat :

Né(e) le : / /

Cadre réservé aux candidats de concours de recrutement et examens professionnels

Concours : ..... **Option / Section :** ..... **N° d'inscription :**

Cocher une seule case parmi les six types de concours suivants :

☐ externe ☐ 3e externe ☐ externe spécial ☐ interne ou 1er interne ☐ 2nd interne ☐ 2nd interne spécial

Cocher public OU privé UNIQUEMENT pour les concours enseignants : ☐ public ☐ privé

Examen professionnel pour l'avancement au grade de : .....

Cadre réservé aux candidats d'examens et du concours général

Examen : ..... **Série / Spécialité :** .....

Epreuve - Matière : ..... **Session :** .....

EFE GMM 1

DR9

Tous les documents réponses sont à rendre, même non complétés.

NE RIEN ECRIRE DANS CE CADRE

DR9 - Document Réponse 9

Q4.1.4 Composants du circuit pneumatique permettant de répondre à l'exigence.

Q4.2.1

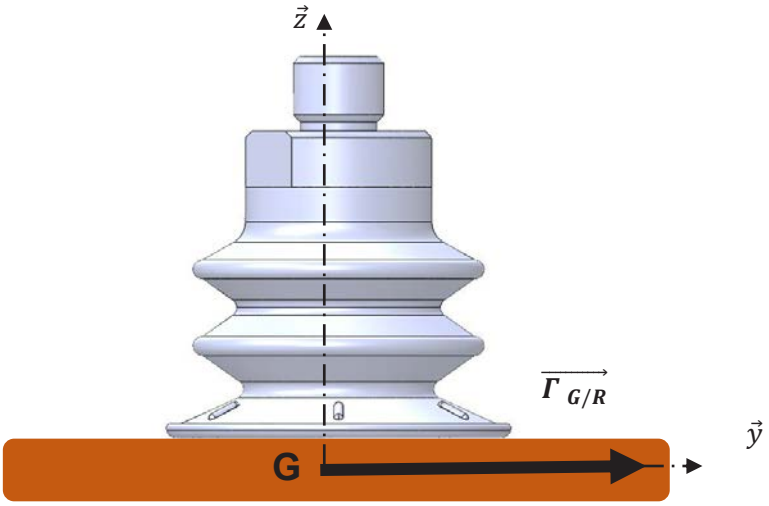